МАТЕМАТИКА

№2 жұмыс дәптері

0

сынып

Қ. К. Ибрагимова, Г. Б. Өміржанова,
Ә. Б. Ибраимова

МАТЕМАТИКА

Естімейтін балаларға арналған арнайы мектептердің
(сыныптардың) 0-сыныбына арналған № 2 жұмыс дәптері

Қазақстан Республикасының
Білім және ғылым министрлігінің тапсырысы бойынша

Алматы
2018

ӘОЖ 373.167.1
КБЖ 74.3
И 15

Ибрагимова Қ. К. т.б.

И 15 **Математика.** Естімейтін балаларға арналған арнайы мектептердің (сыныптардың) 0-сыныбына арналған № 2 жұмыс дәптері / Қ. К. Ибрагимова, Г. Б. Өміржанова, Ә. Б. Ибраимова. – Алматы: «ӘБЕО орталығы» ЖШС, 2018 – 36 бет.

ISBN 978-601-249-349-8 ӘОЖ 373.167.1
КБЖ 74.3

ISBN 978-601-249-349-8 © «ӘБЕО орталығы» ЖШС, 2018

БІЗДІ ҚОРШАҒАН ӘЛЕМ

ЖАЙЛАУ

1-

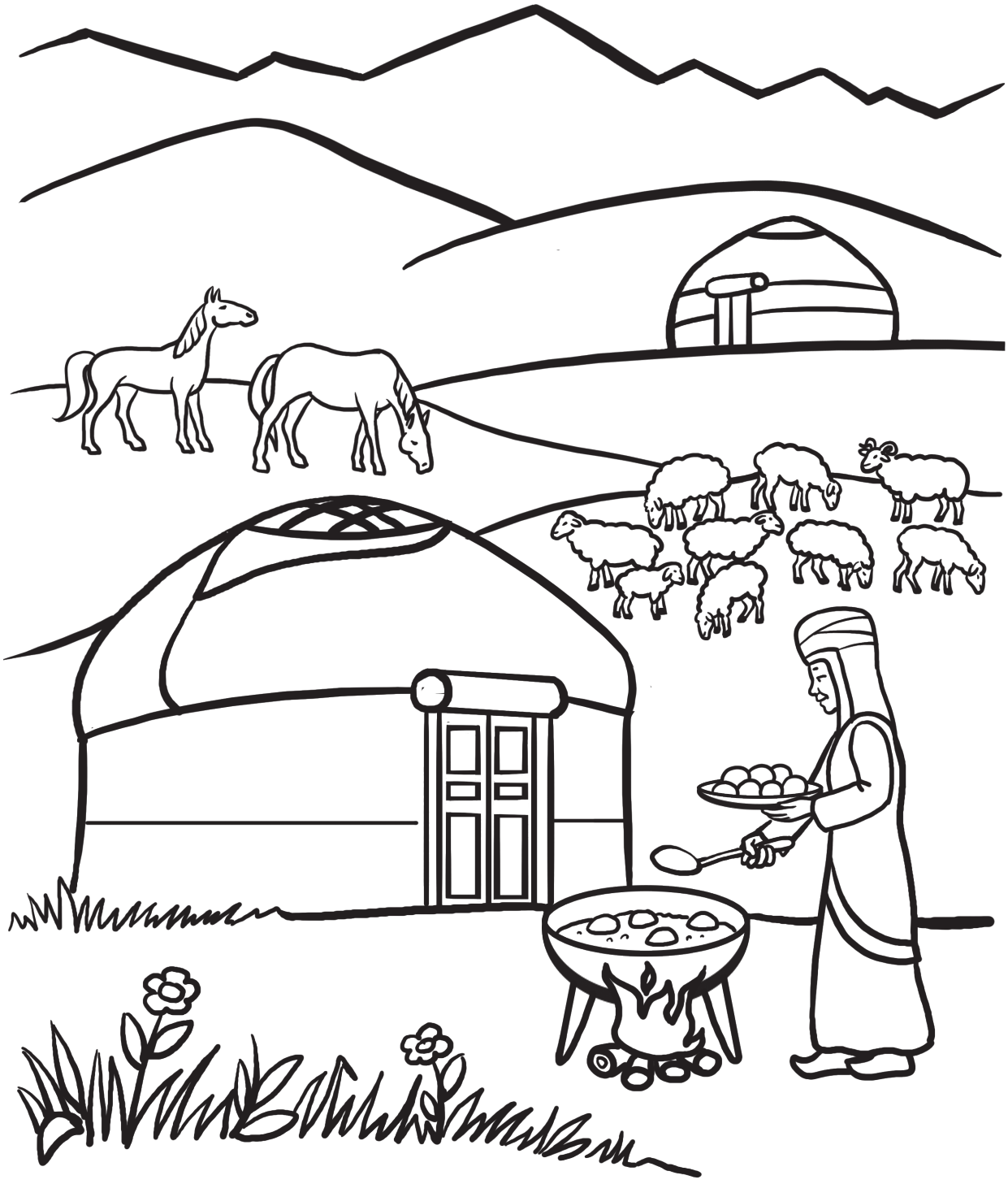

тапсырма. Суретке қара. Боя. Оқы.

7 САНЫ

1-

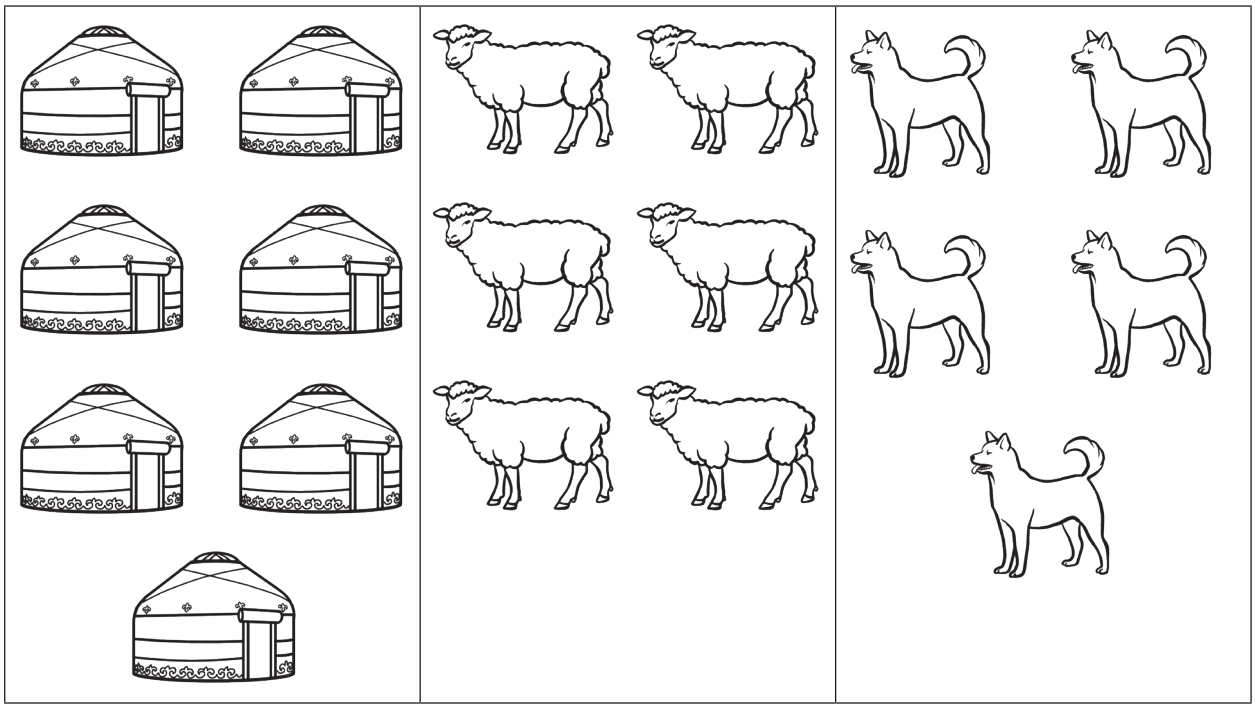

тапсырма. *7* санын тиісті суреттермен сызық арқылы сәйкестендір. Боя.

7

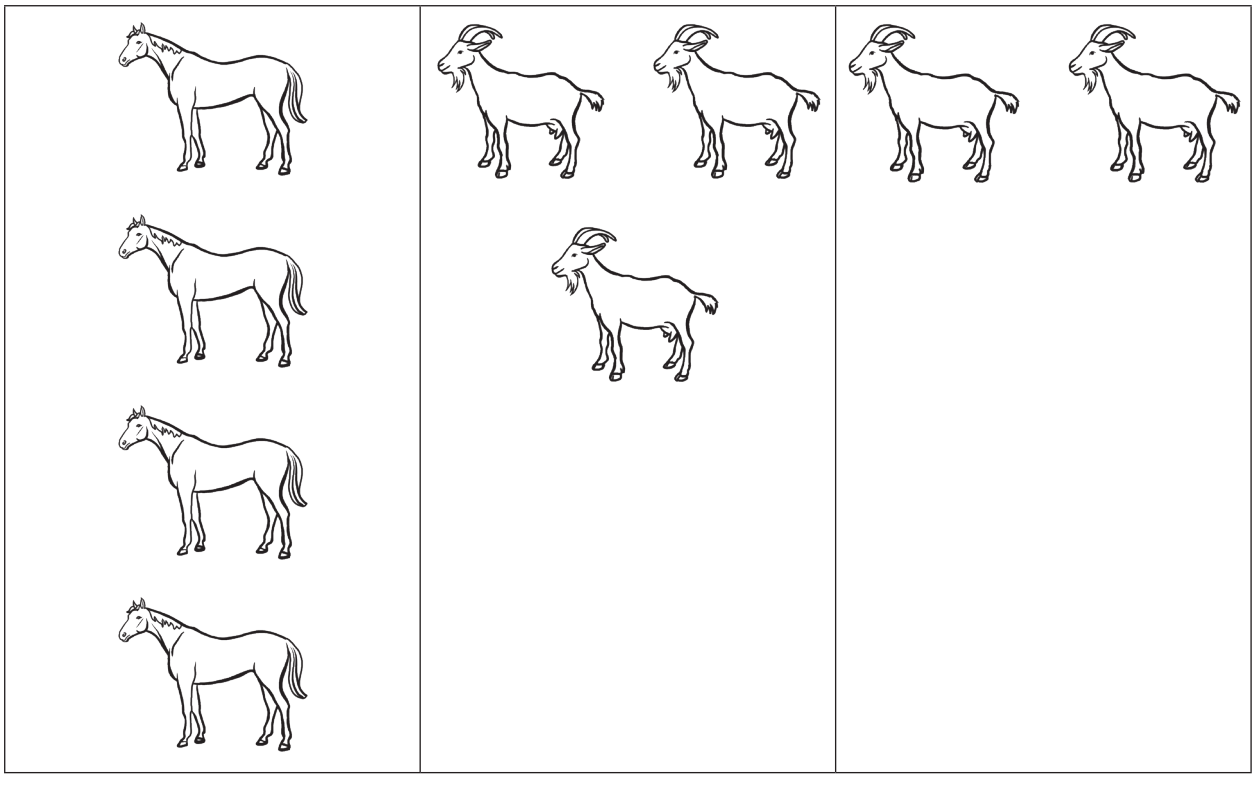

2-

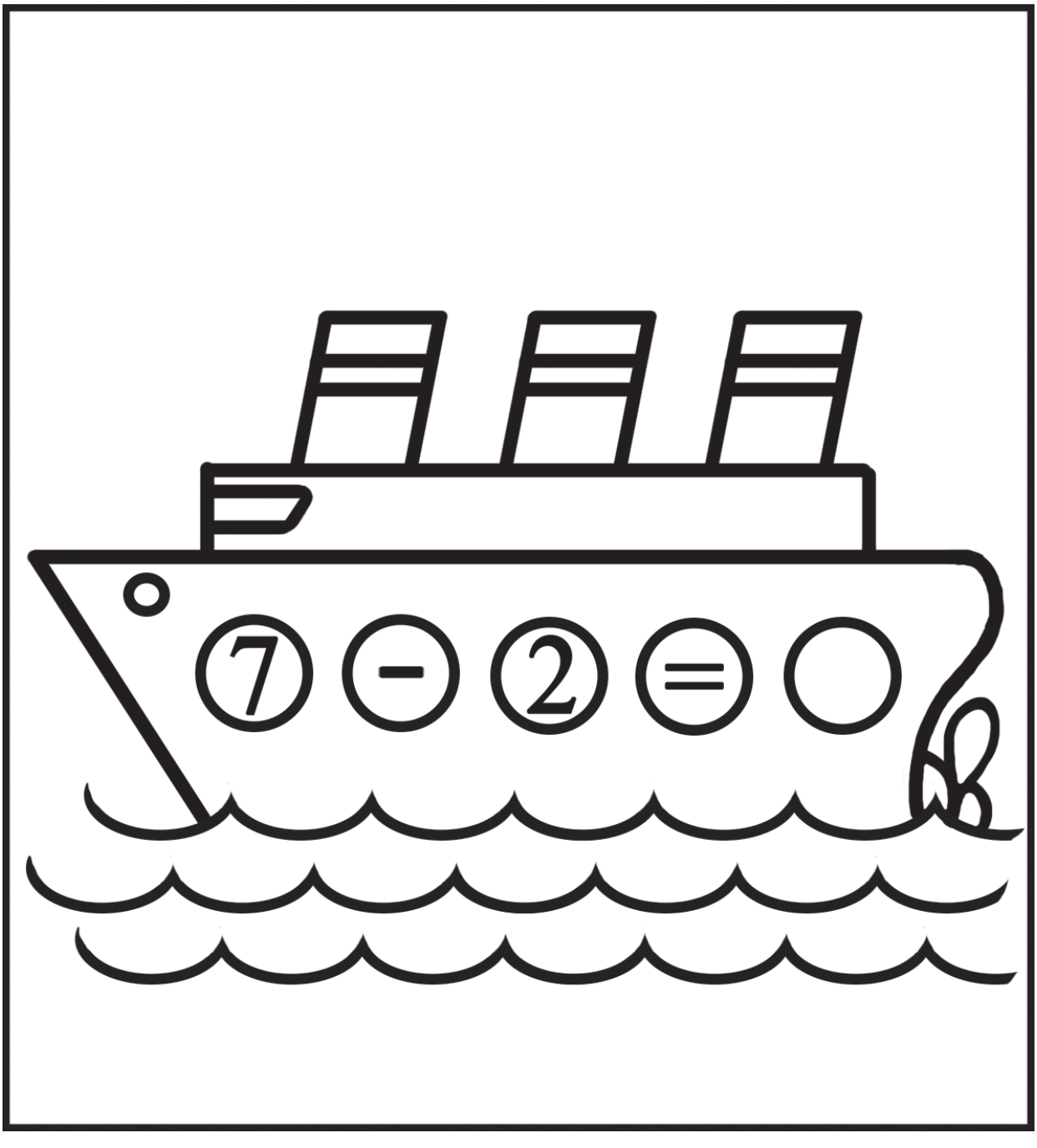

тапсырма. Есепті шығар. Жаз.

3-

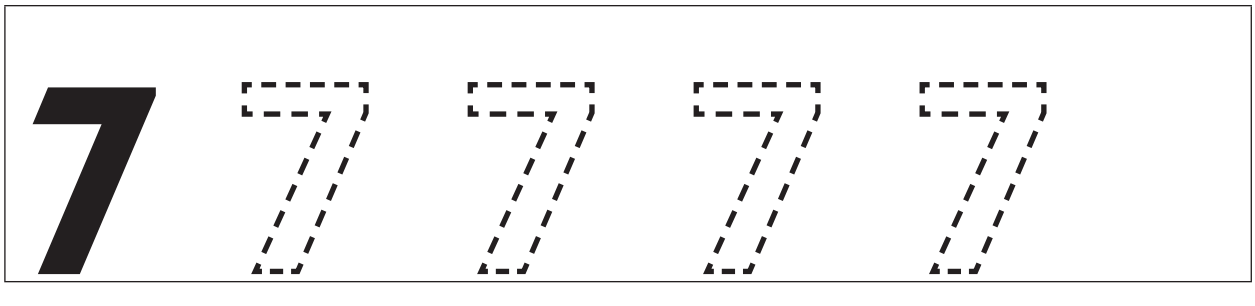

тапсырма. Жеті санын бастырып сыз.

АПТА КҮНДЕРІ

1-тапсырма. Оқы. Сандарды апта күндерінің ретіне сәйкес жаз.

ДҮЙСЕНБІ	**1**
СЕЙСЕНБІ	
СӘРСЕНБІ	
БЕЙСЕНБІ	
ЖҰМА	
СЕНБІ	
ЖЕКСЕНБІ	

ТЕКШЕ, ШАР (КӨЛЕМДІ ПІШІНДЕР)

1-

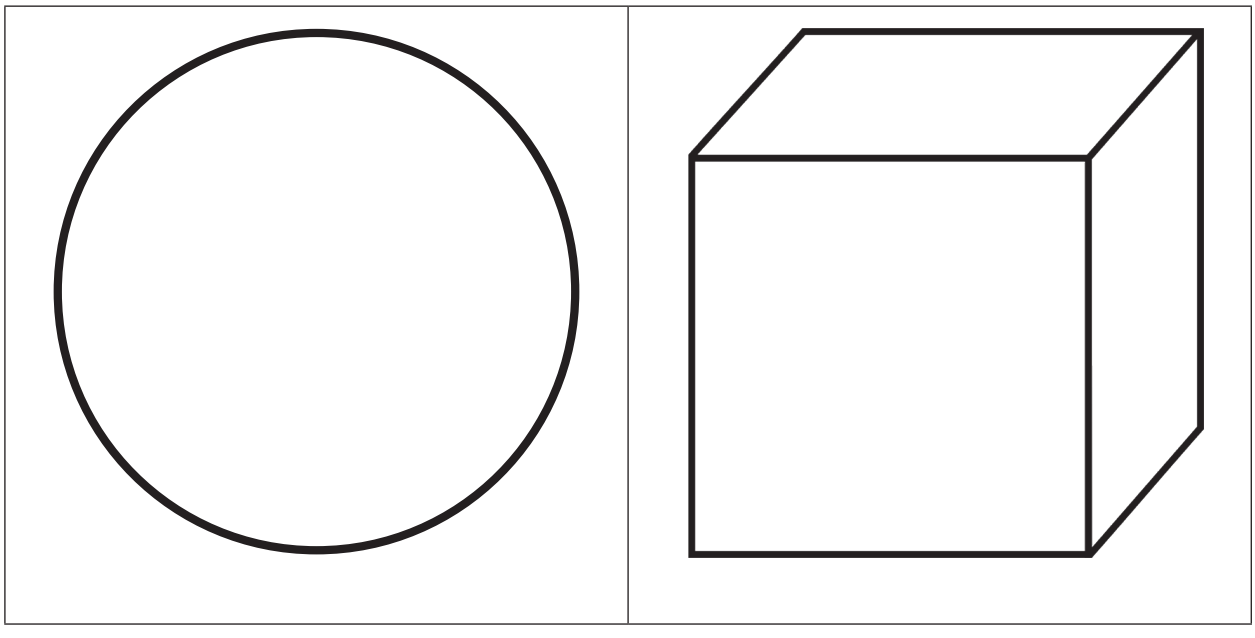

тапсырма. Пішіндерді ата. Оларды боя.

2-

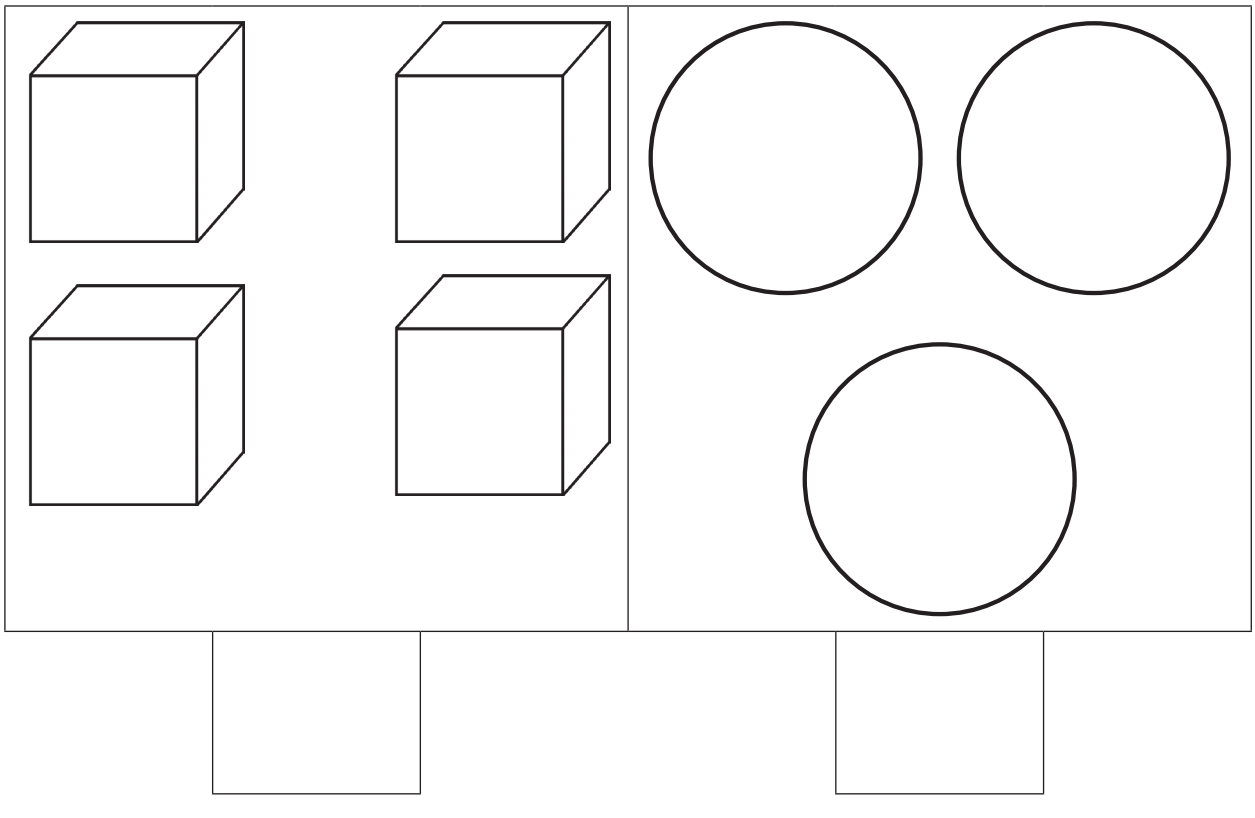

тапсырма. Пішіндерді сана. Сәйкес цифрды жаз.

АРТЫҚ, КЕМ, КӨРШІ САНДАР

1-тапсырма. Түсіп қалған көрші сандарды жаз. Айт.

	3	

	5	

2-

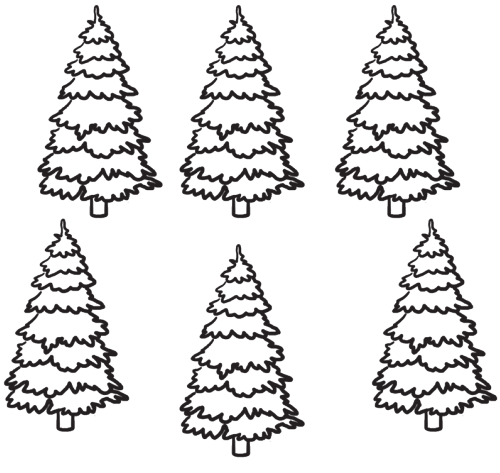

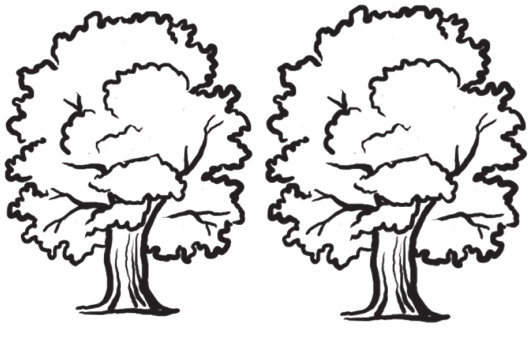

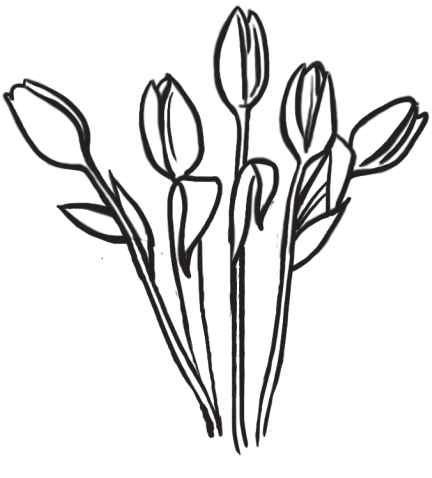

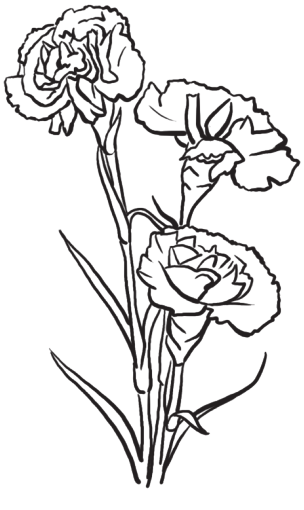

тапсырма. Заттарды ата. Салыстыр. Сәйкес белгіні қой.

НӘТИЖЕ САБАҚ
МЕН НЕ ҮЙРЕНДІМ?

1-

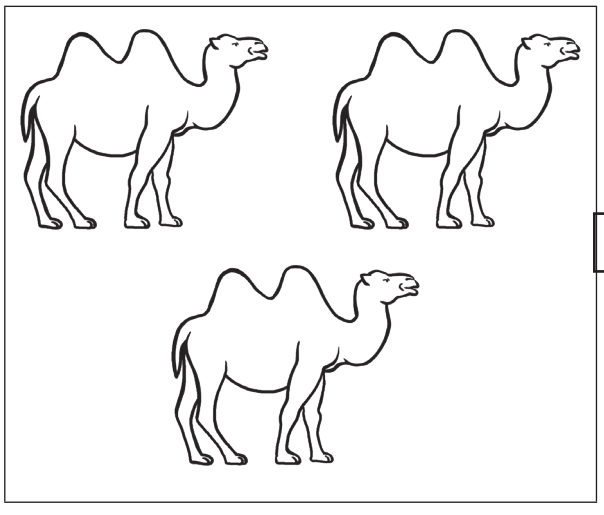

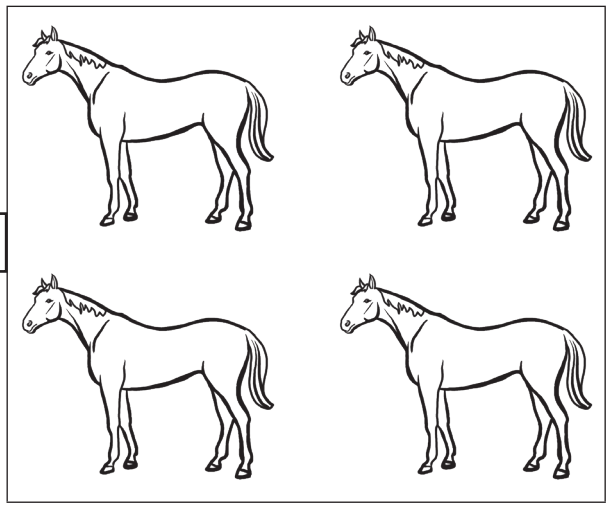

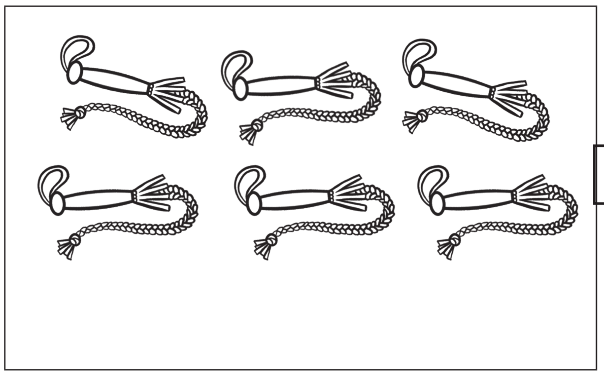

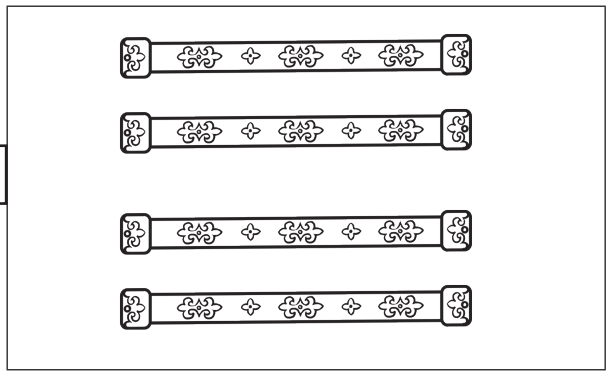

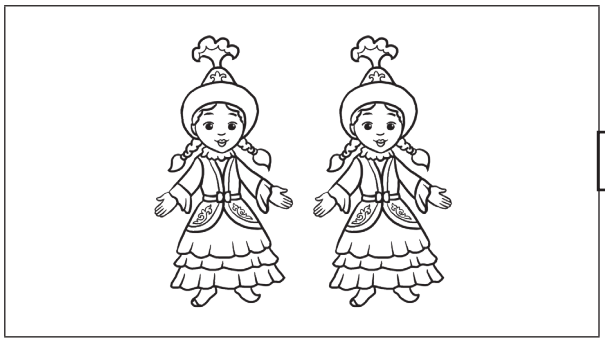

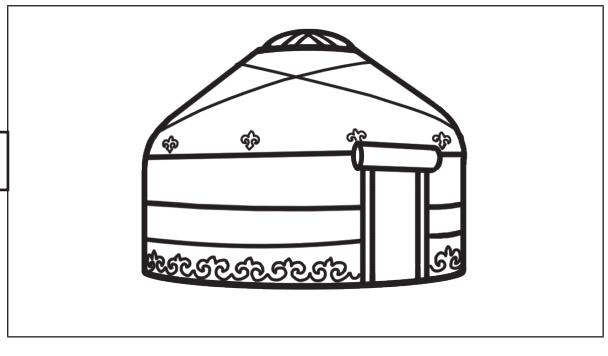

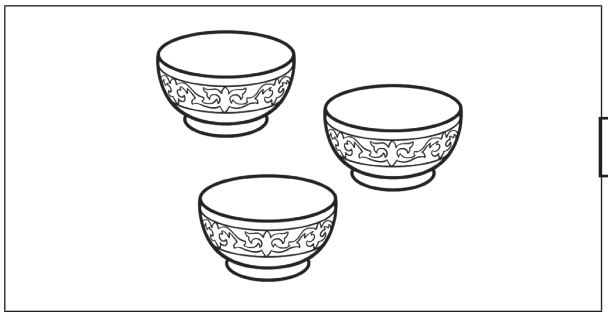

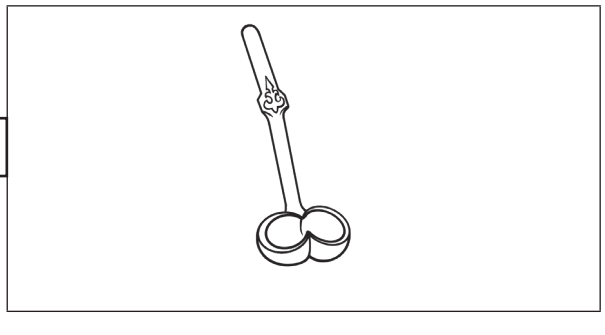

тапсырма. Сана. Салыстыр. Суреттерді боя.

2-

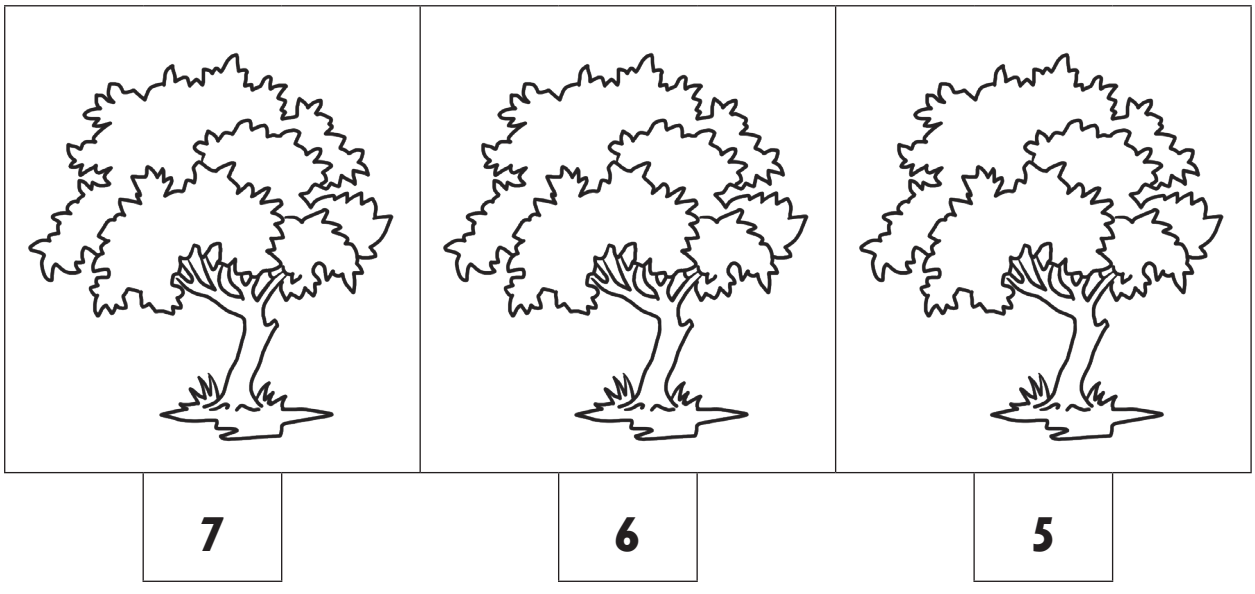

тапсырма. Ағаштарға берілген сандарға сәйкес алманың суретін сал.

3-

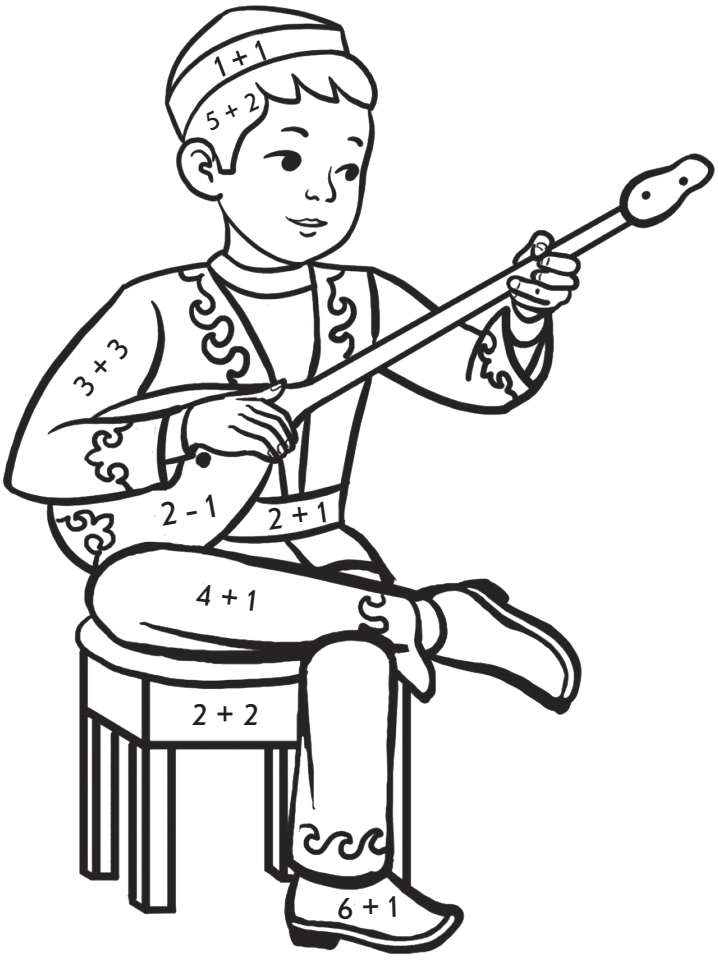

тапсырма. Есепті шығар. Суретті тиісті бояумен боя.

1 – сары
2 – жасыл
3 – қызыл
4 – ақ
5 – қара
6 – көк
7 – қоңыр

САЯХАТ

1-

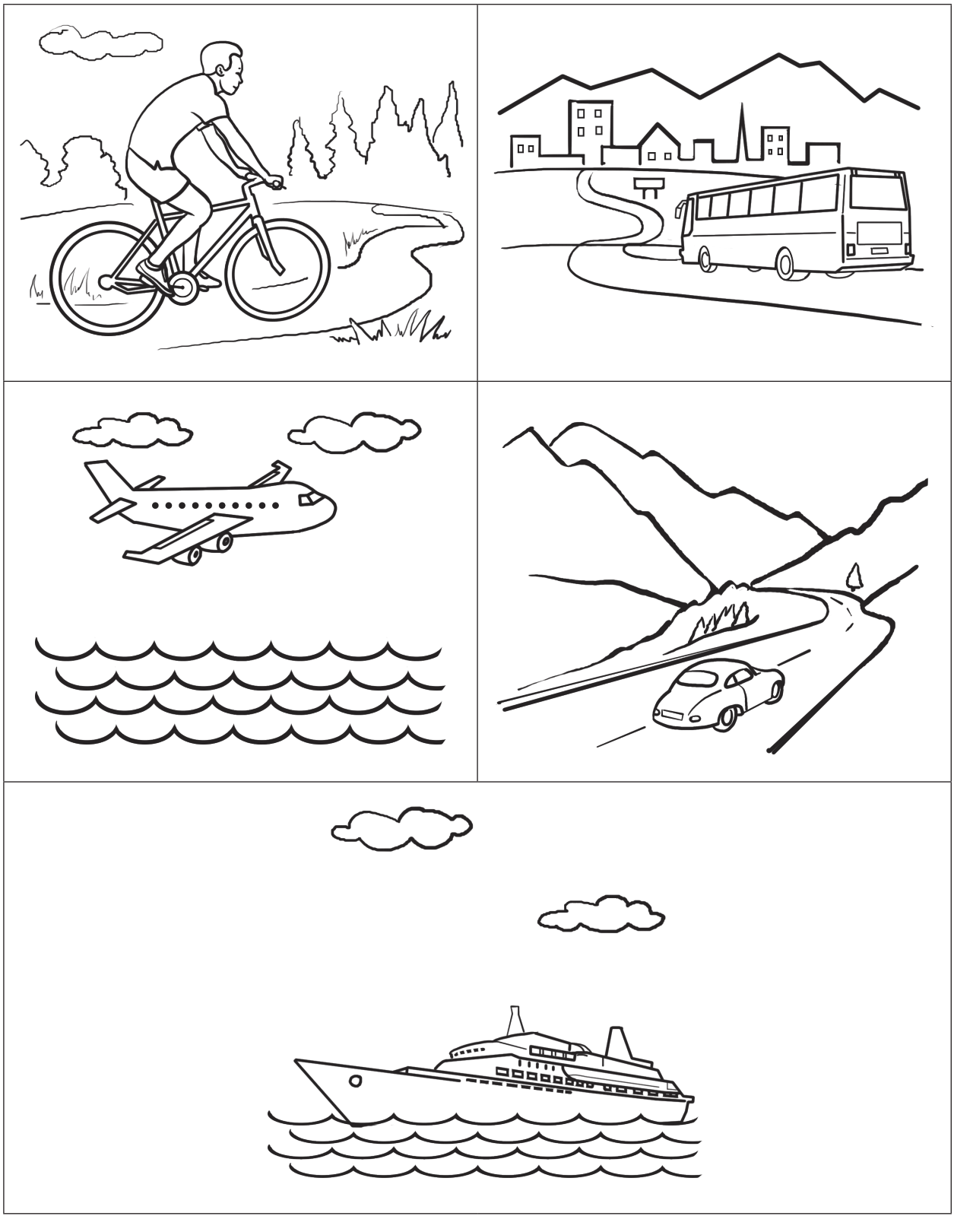

тапсырма. Суреттерді боя. Оқы.

ӘРТҮРЛІ КӨЛІКПЕН САЯХАТТАУҒА БОЛАДЫ!

8 САНЫ

1-

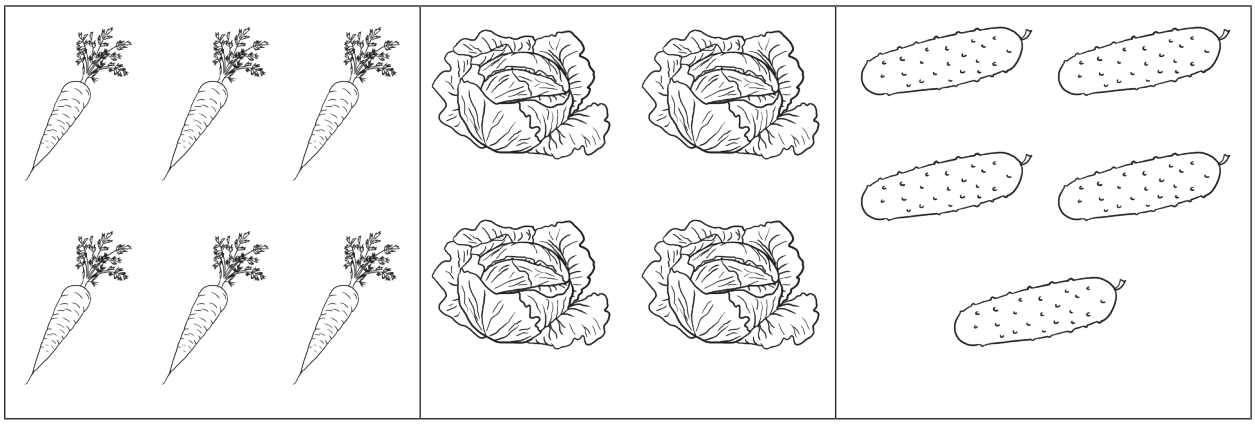

тапсырма. 8 санын тиісті суреттермен сызық арқылы сәйкестендір. Боя.

8

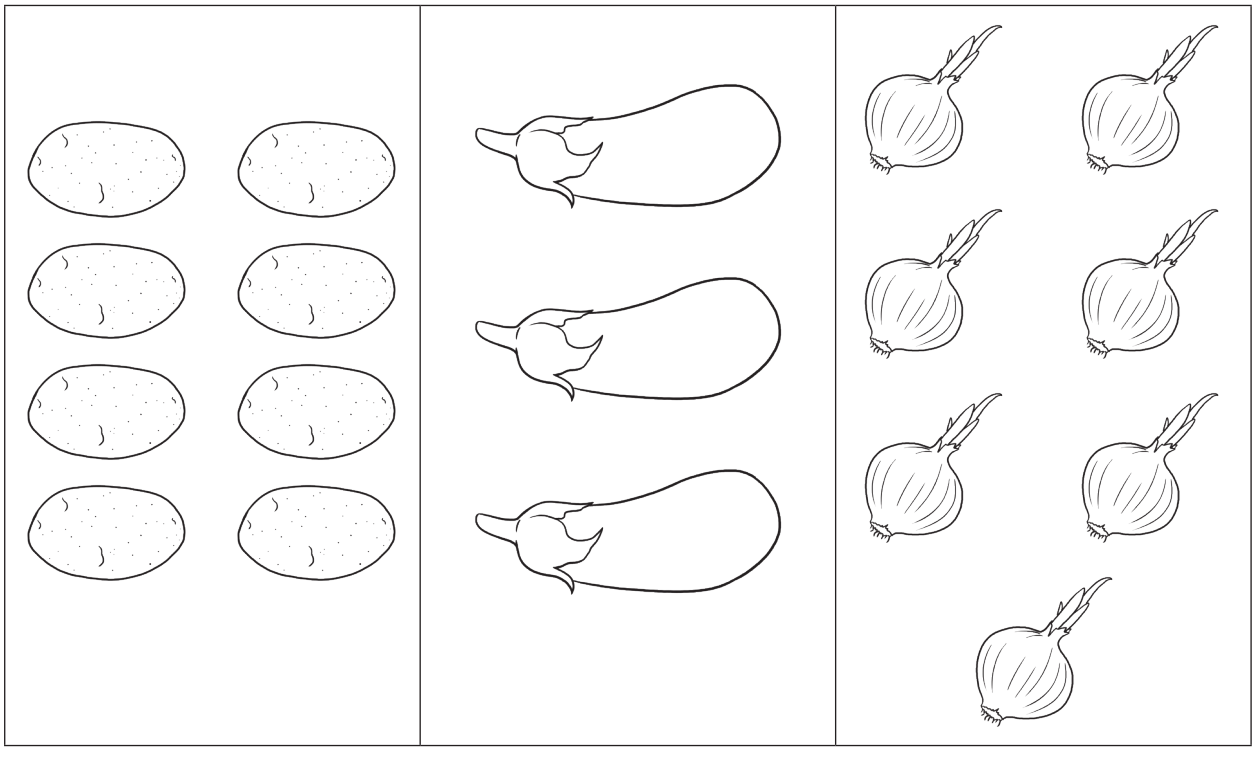

2-

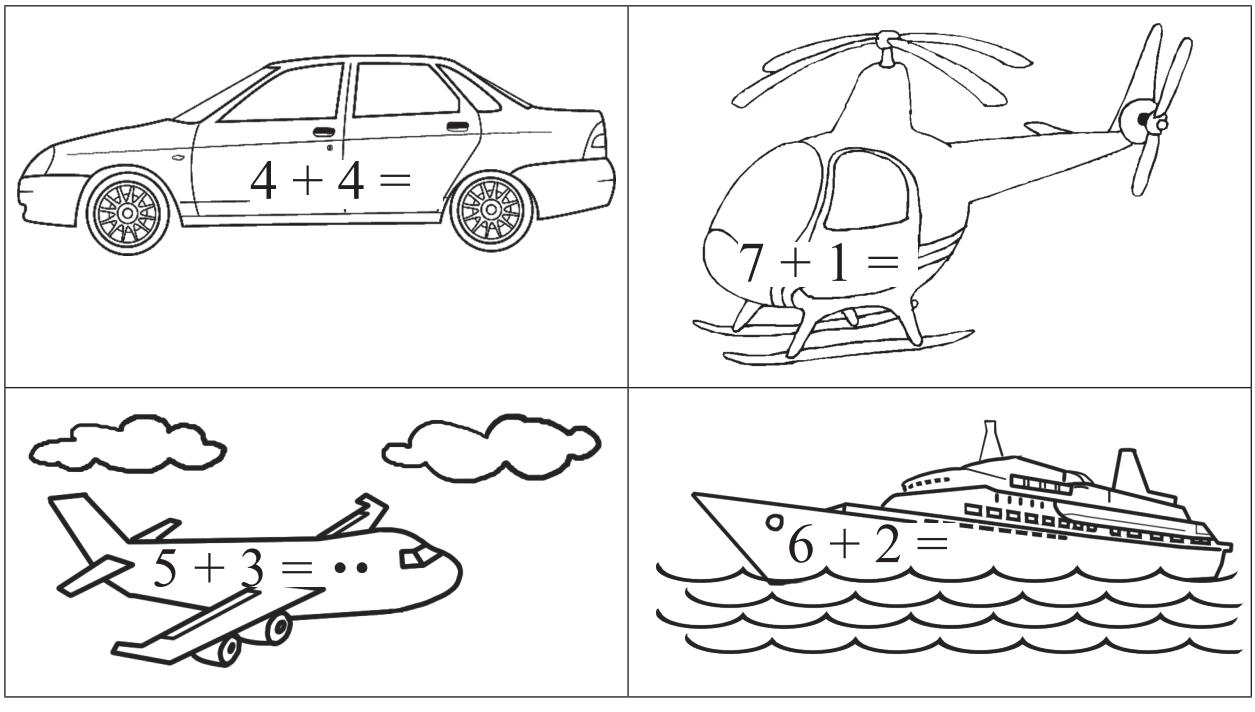

тапсырма. Есепті шығар. Жауабын жаз. Суреттерді боя.

3-

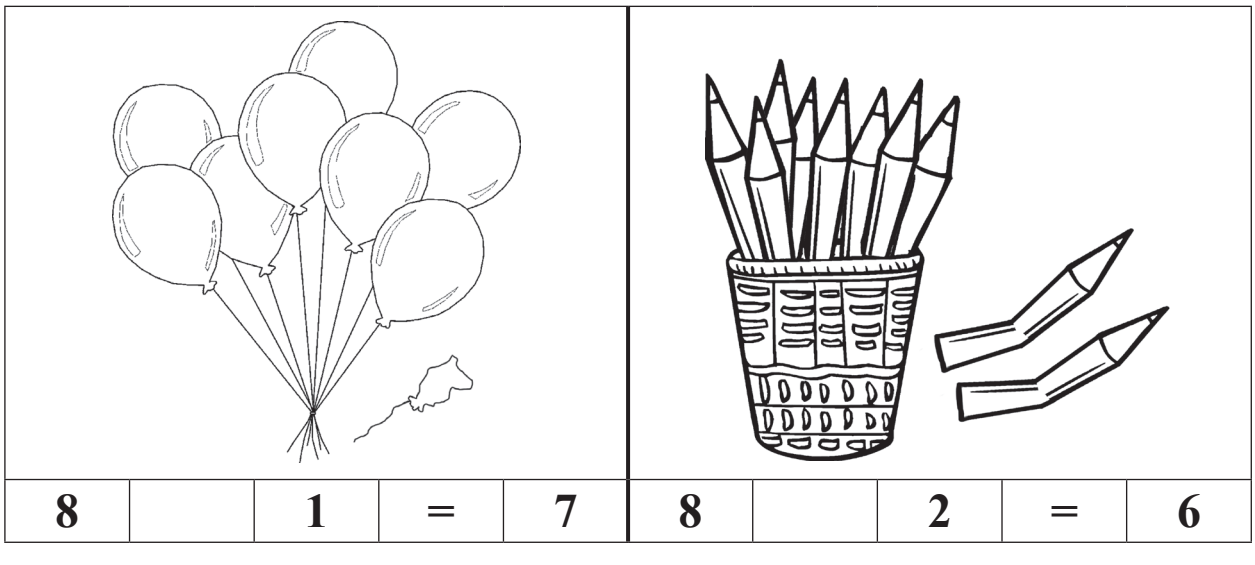

тапсырма. Суретке қарап есепті шығар. Тиісті белгіні қой («+», «–»). Жаз.

8		1	=	7	8		2	=	6

4-

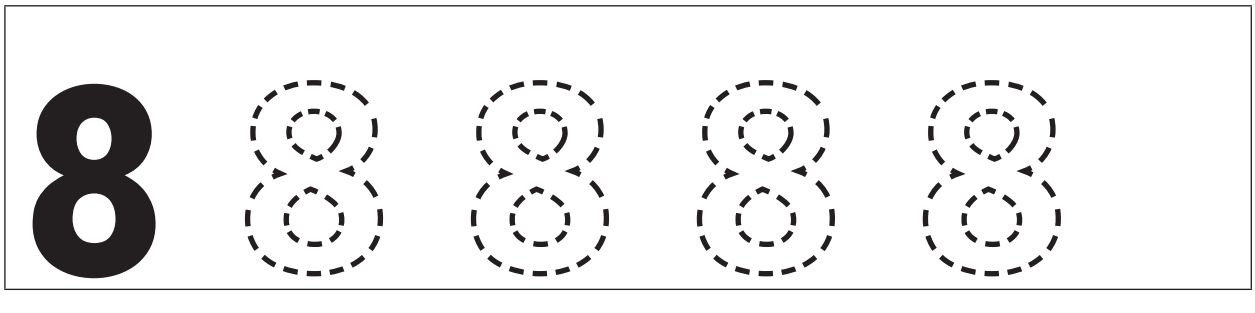

тапсырма. 8 санын бастырып сыз.

НӘТИЖЕ САБАҚ
МЕН НЕ ҮЙРЕНДІМ?

1-тапсырма. Суреттерге сәйкес есептерді тап. Сызықпен қос. Есепті шығар.

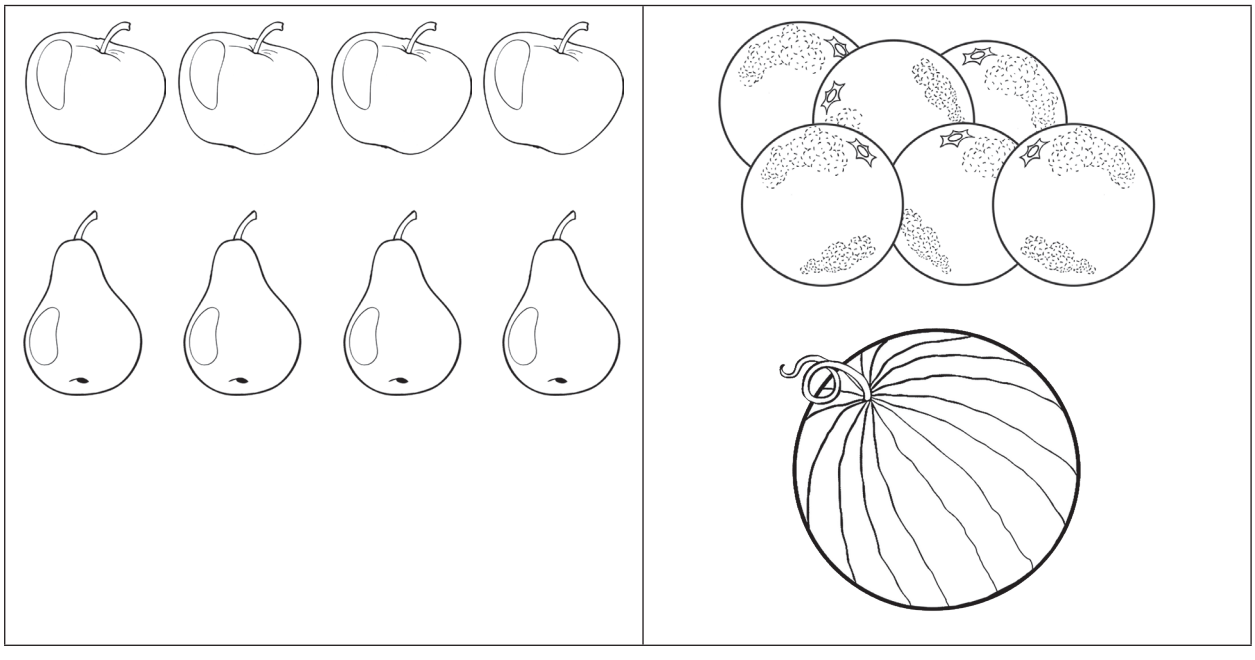

6 + 1	4 + 4	2 + 3

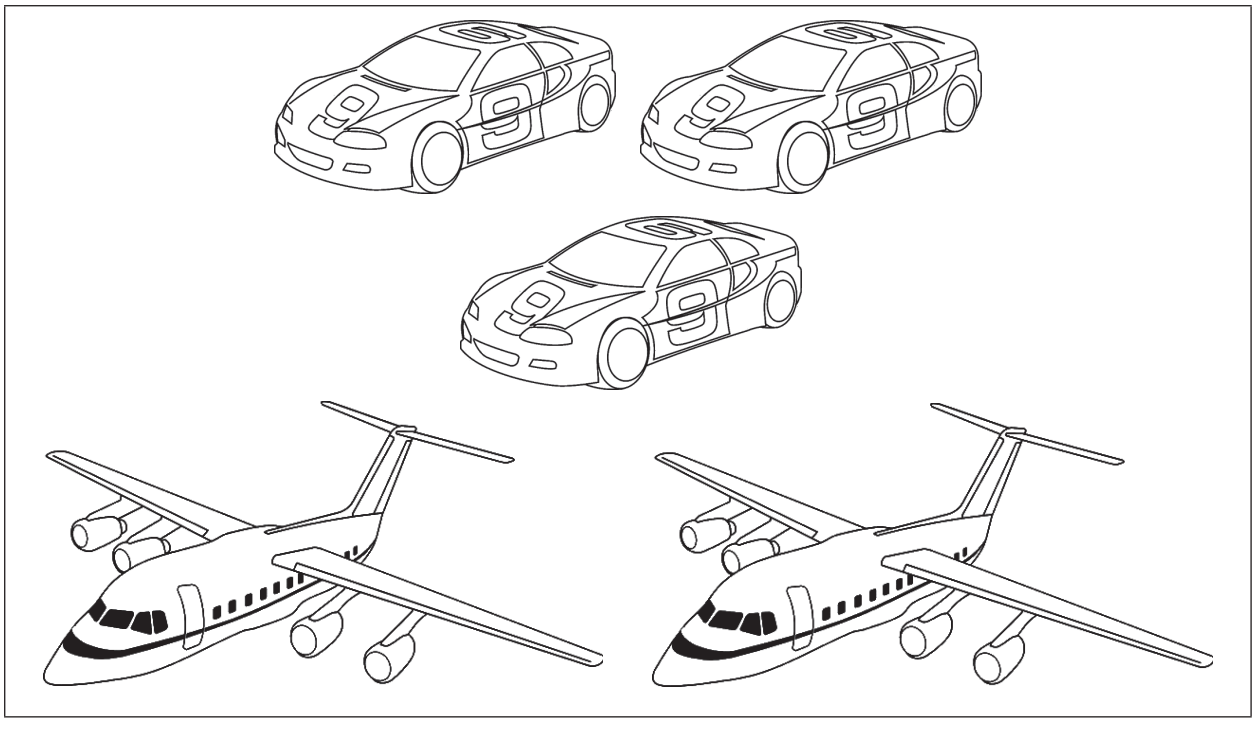

2-

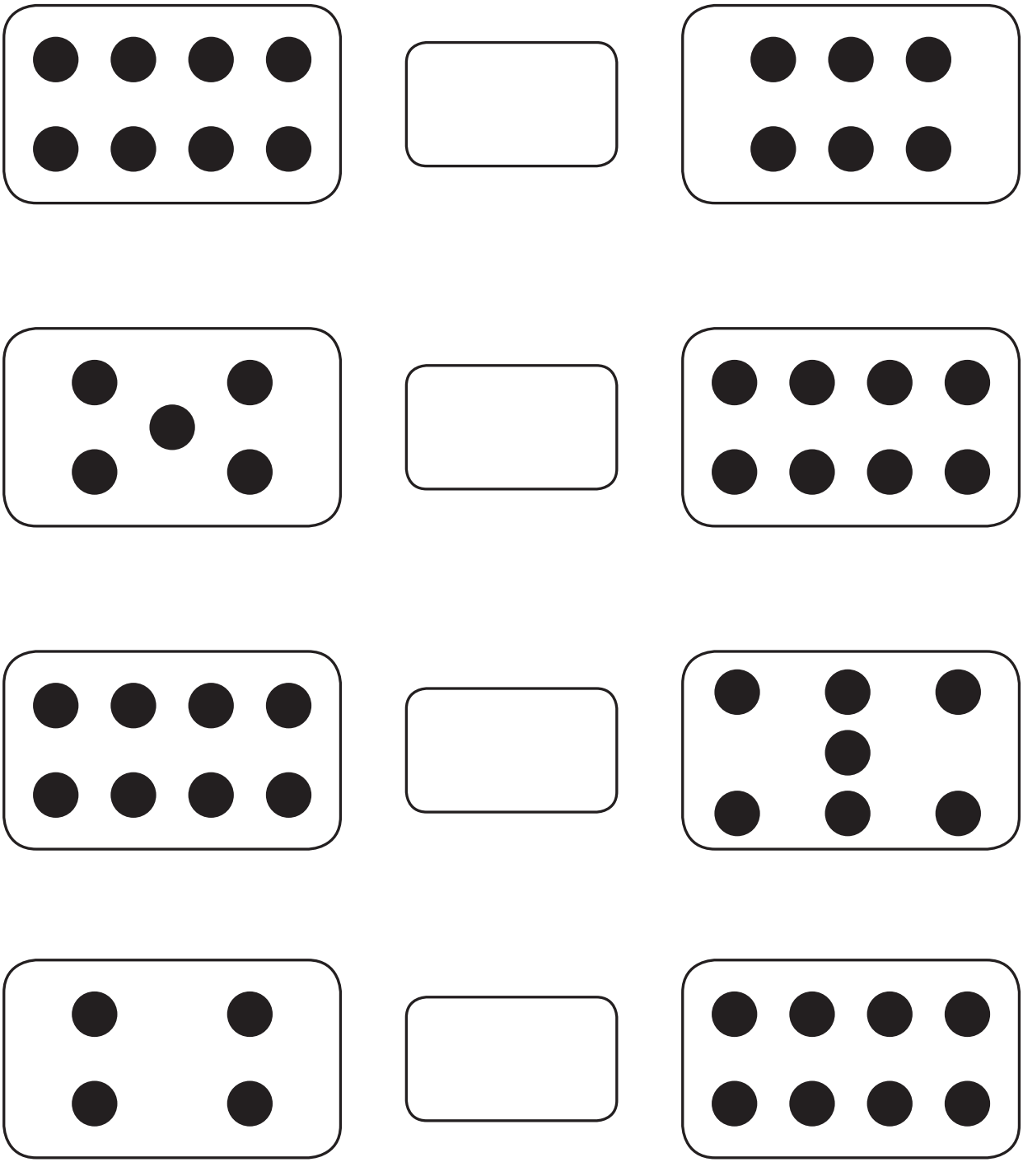

тапсырма. Салыстыр. Тиісті белгіні («<», «>») қой. Жаз.

САЛТ-ДӘСТҮР. МЕРЕКЕЛЕР

1-

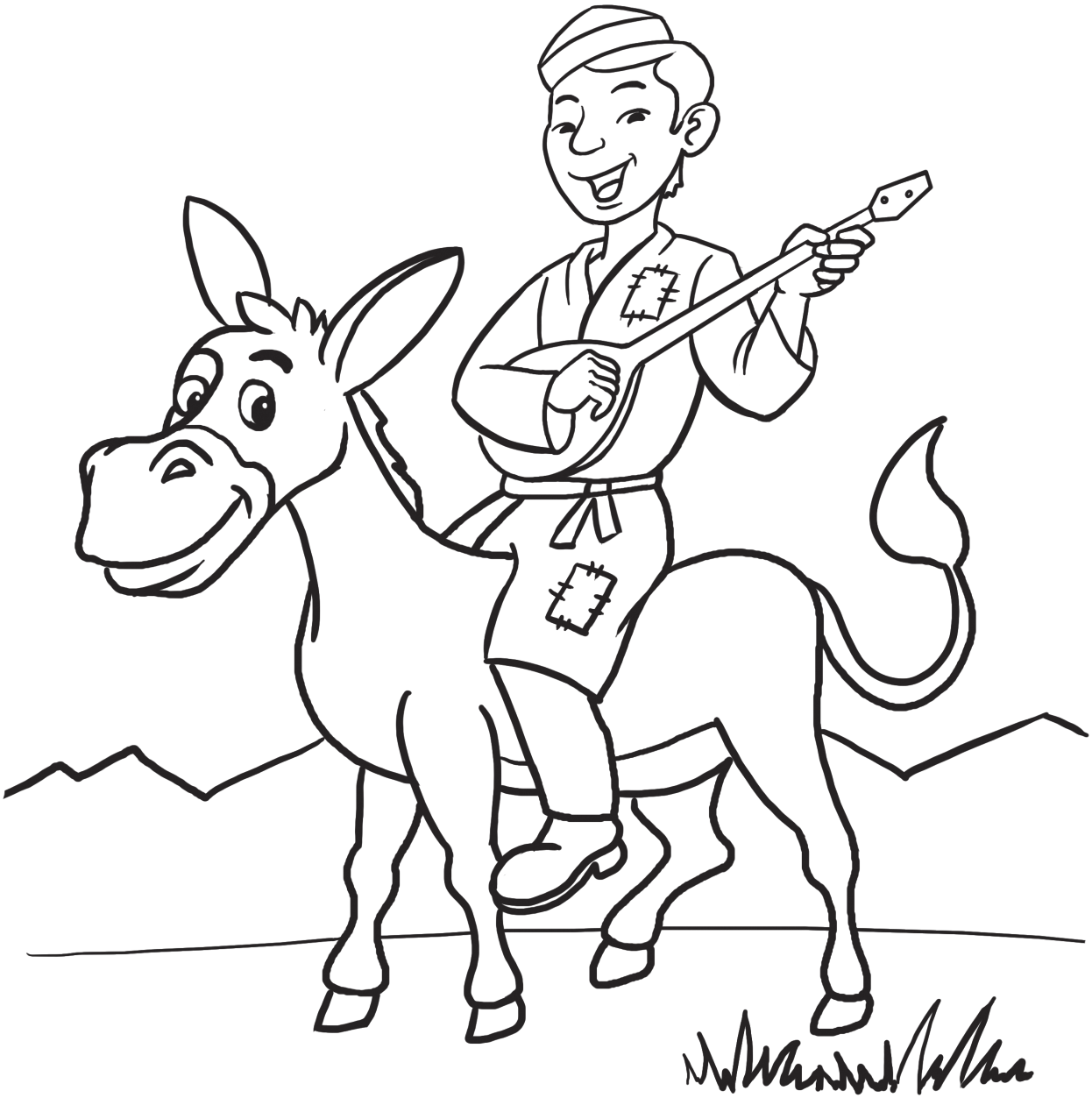

тапсырма. Суреттерді боя. Оқы.

Алдар көсе

9 САНЫ

1-

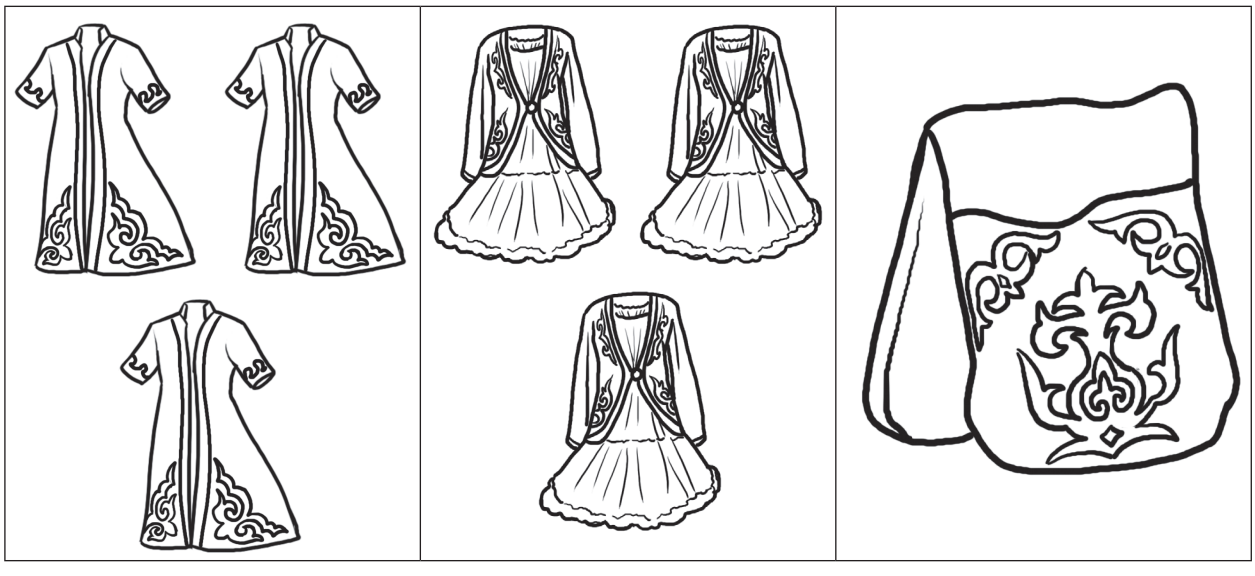

тапсырма. 9 санын тиісті суреттермен сызық арқылы сәйкестендір. Боя.

9

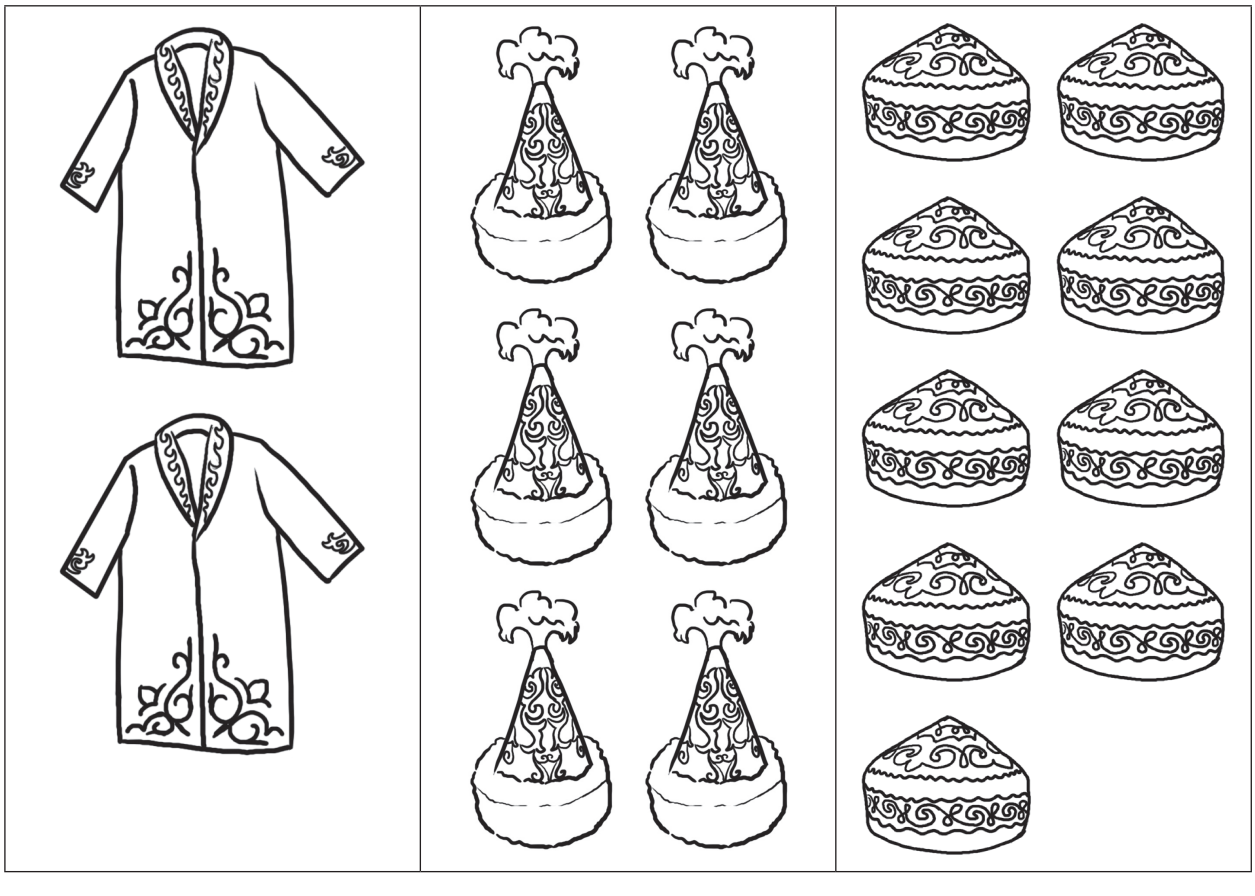

2-

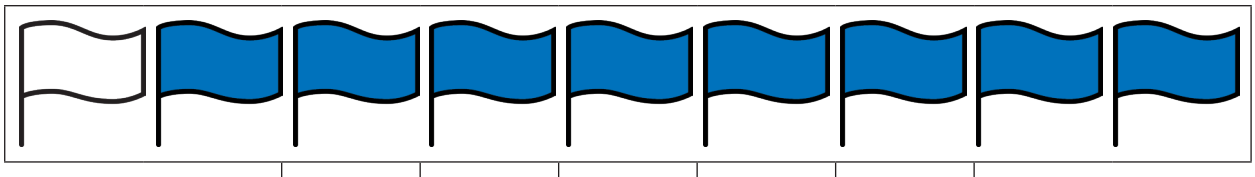

тапсырма. Суретке қарап есеп құрастыр. Жаз.

	+		=	

	+		=	

3-тапсырма. Салыстыр. Тиісті белгіні («<», «>») жаз.

9		8

6		9

4-тапсырма. 9 санын бастырып жаз.

9 9 9 9 9

НӘТИЖЕ САБАҚ
МЕН НЕ ҮЙРЕНДІМ?

1-тапсырма. Есепті шығар. Балалардың заттарын тауып бер. Оларды сызықпен байланыстыр.

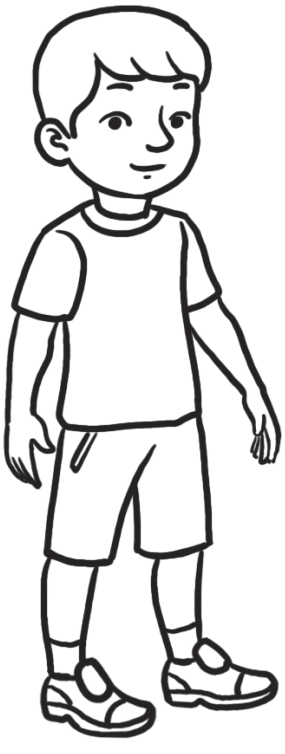	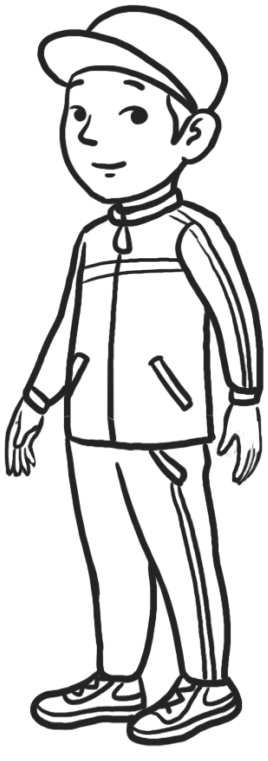	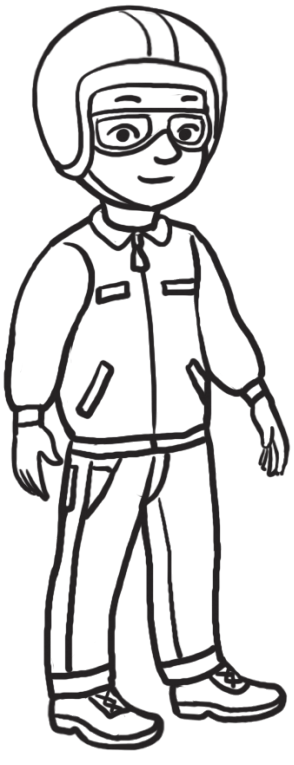
9	8	7

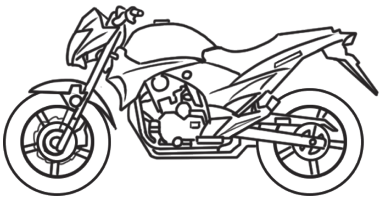	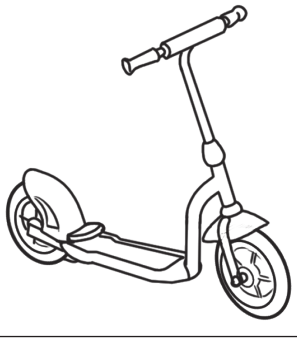	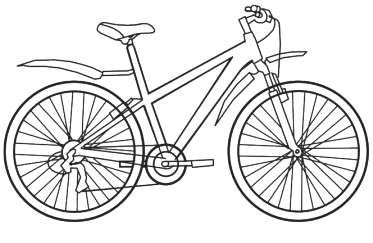
5 + 2 =	8 + 1 =	9 – 1 =

0 САНЫ

1-

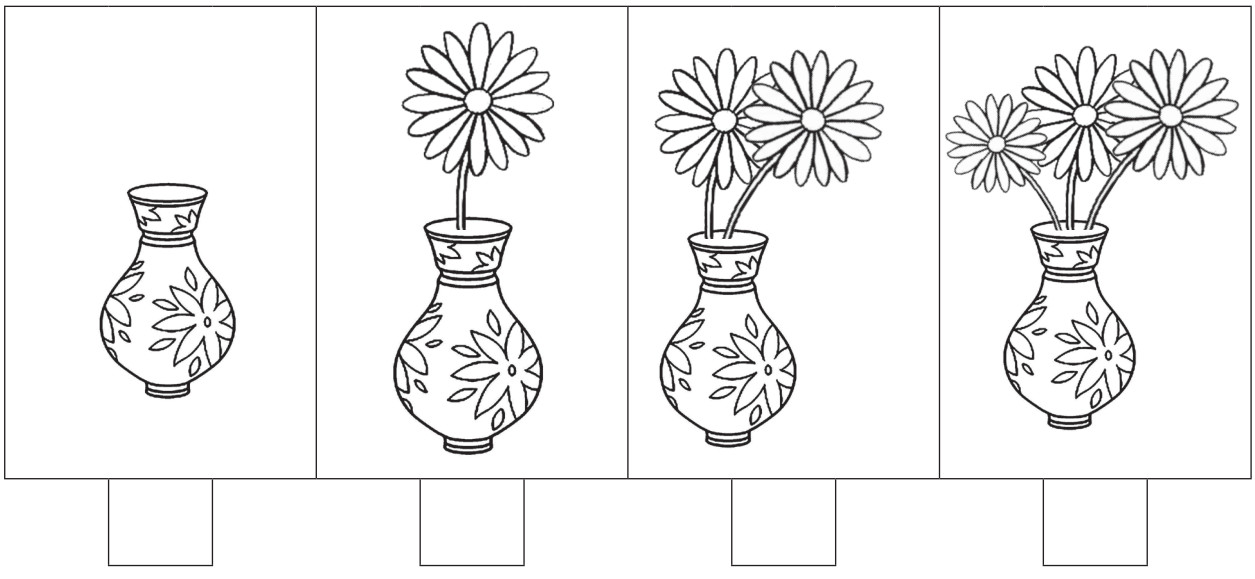

тапсырма. Суретке қара. Сәйкес цифрды жаз.

2-тапсырма. Берілген цифрға тиісті суретті сал. Сәйкестендір.

2			**0**	
3			**1**	

3-

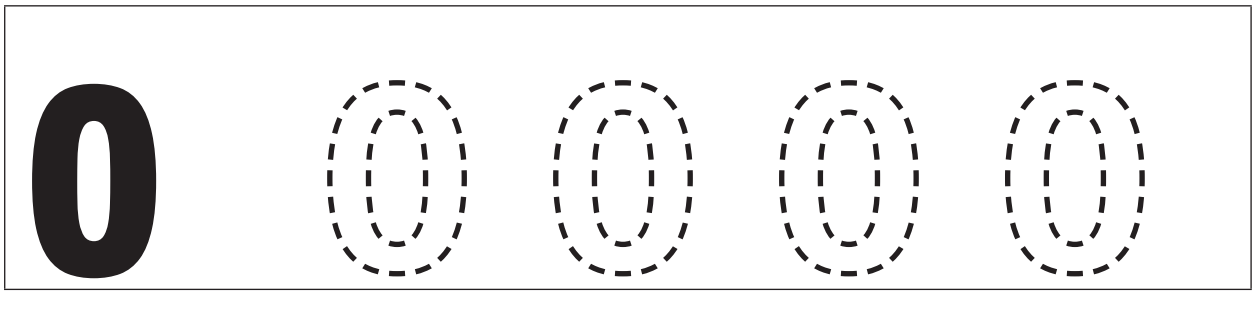

тапсырма. Нөл санын бастырып сыз.

0 САНЫМЕН ЕСЕПТЕР

1-

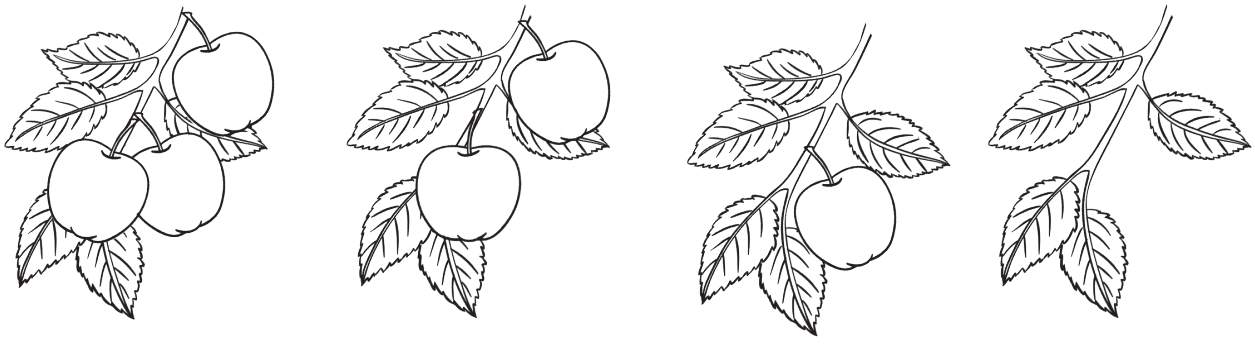

тапсырма. Суретке қарап есепті шығар. Жаз. Суреттерді боя.

3	3 – 1 =	2 – 1 =	1 – 1 =

2-тапсырма. Есепті шығар.

1	+	0	=		3	+	0	=	
5	–	0	=		0	+	4	=	
6	+	0	=		7	–	0	=	
8	+	0	=		3	–	0	=	
9	+	0	=		2	–	0	=	
2	+	0	=		4	–	0	=	

ТАҒАМ ЖӘНЕ СУСЫН

1-

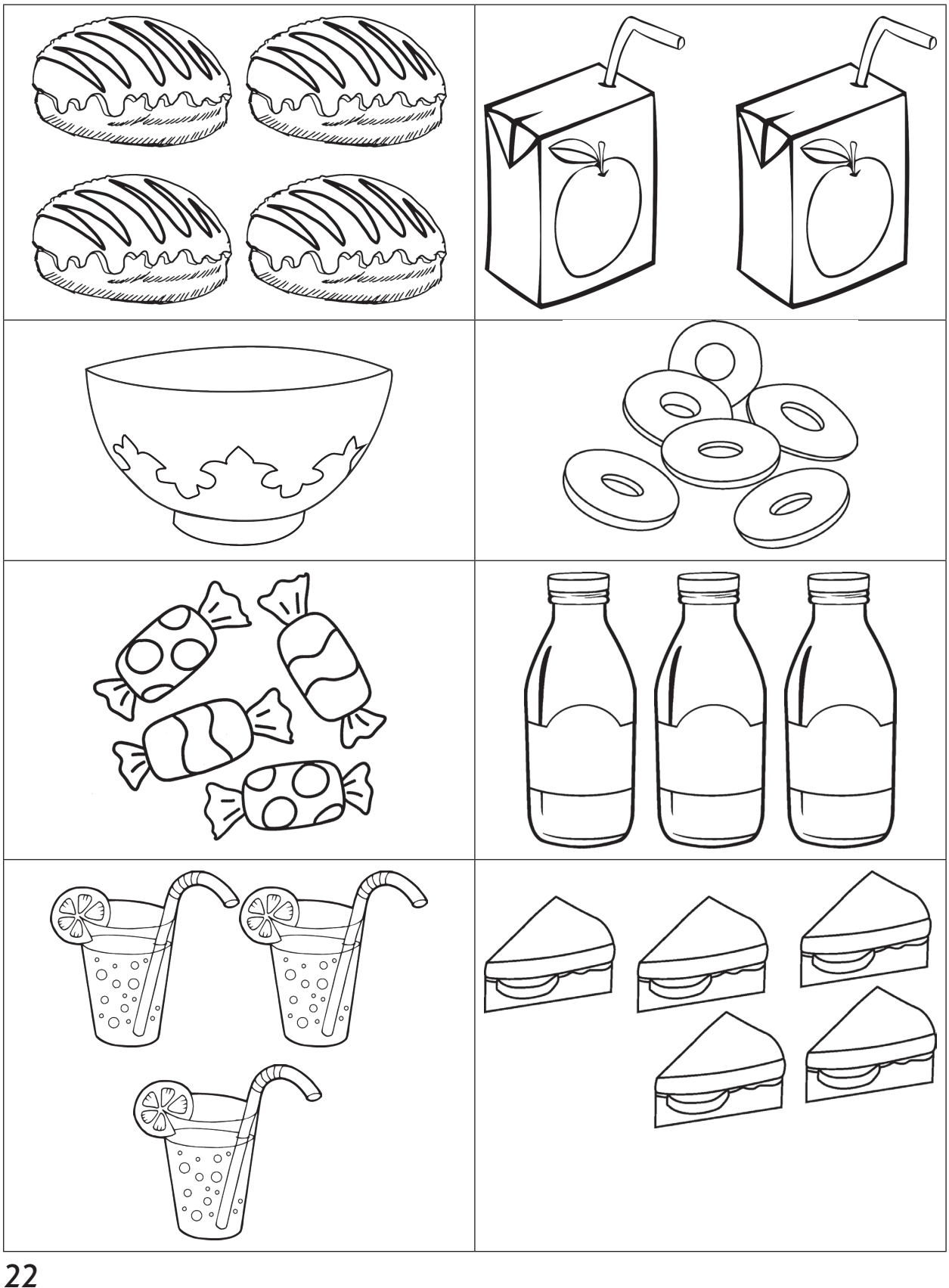

тапсырма. Суреттегі тағамдарды, сусындарды ата. Сана, боя.

10 САНЫ

1-

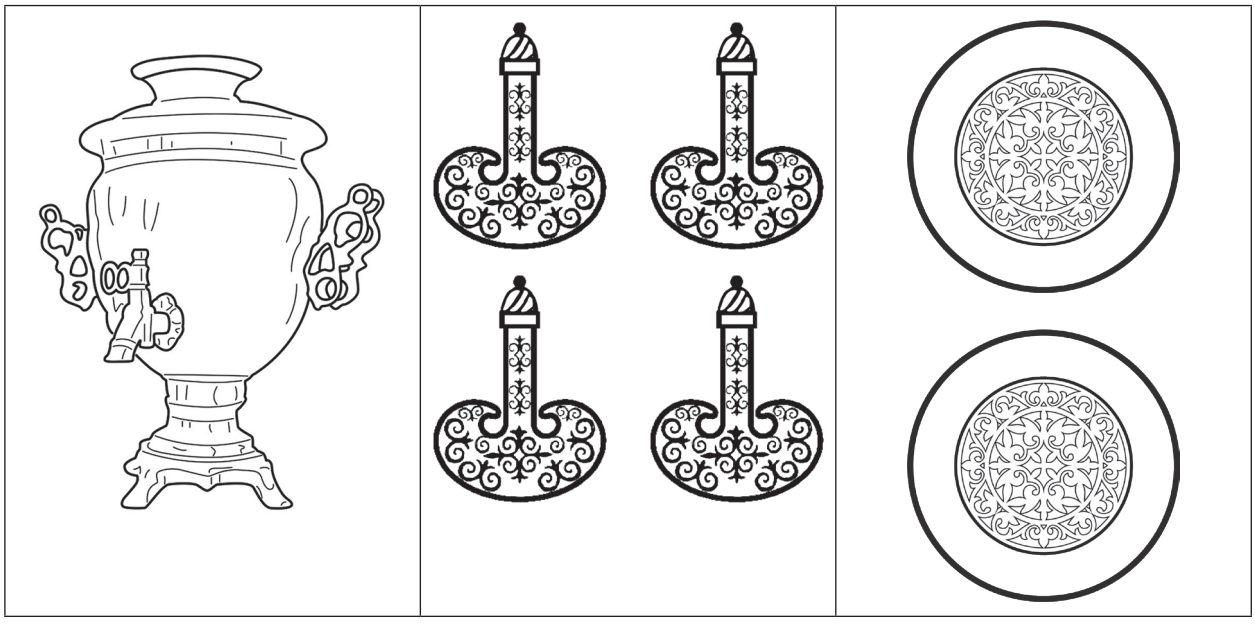

тапсырма. 10 санын тиісті суреттермен сызық арқылы сәйкестендір. Боя.

10

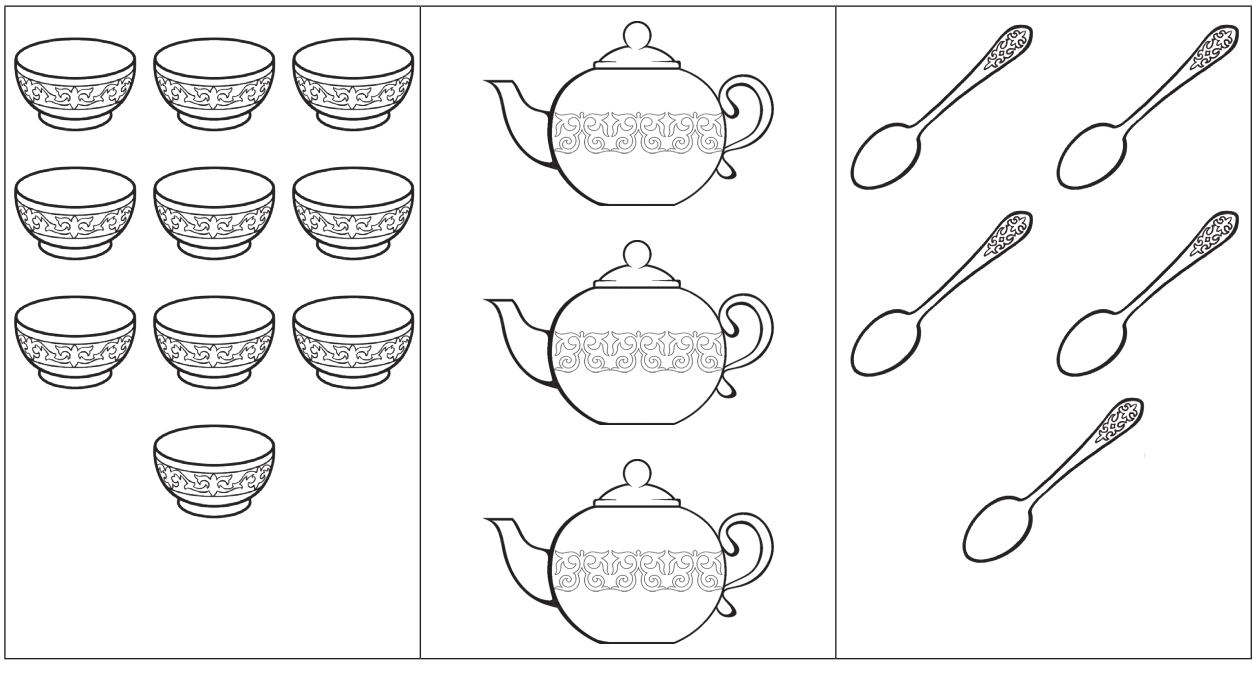

2-тапсырма. Суретке қарап есепті шығар. Жауабын бос торкөзге жаз.

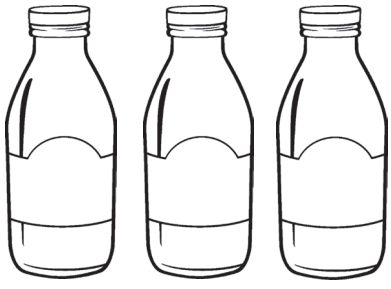	+	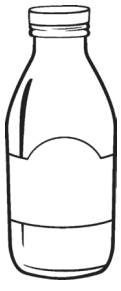	=	
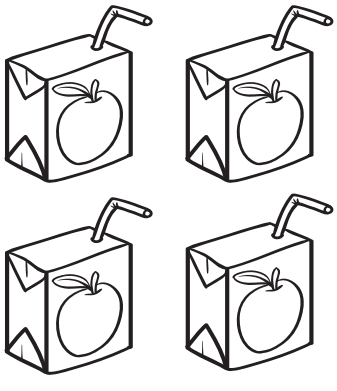	+	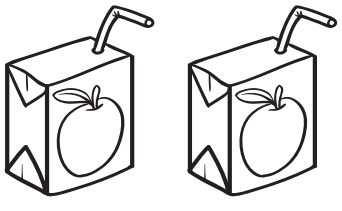	=	
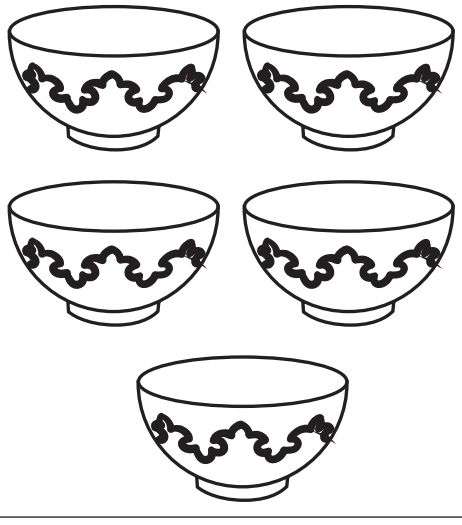	+	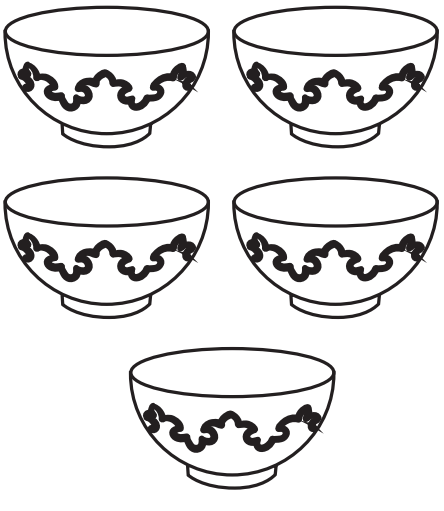	=	

3-

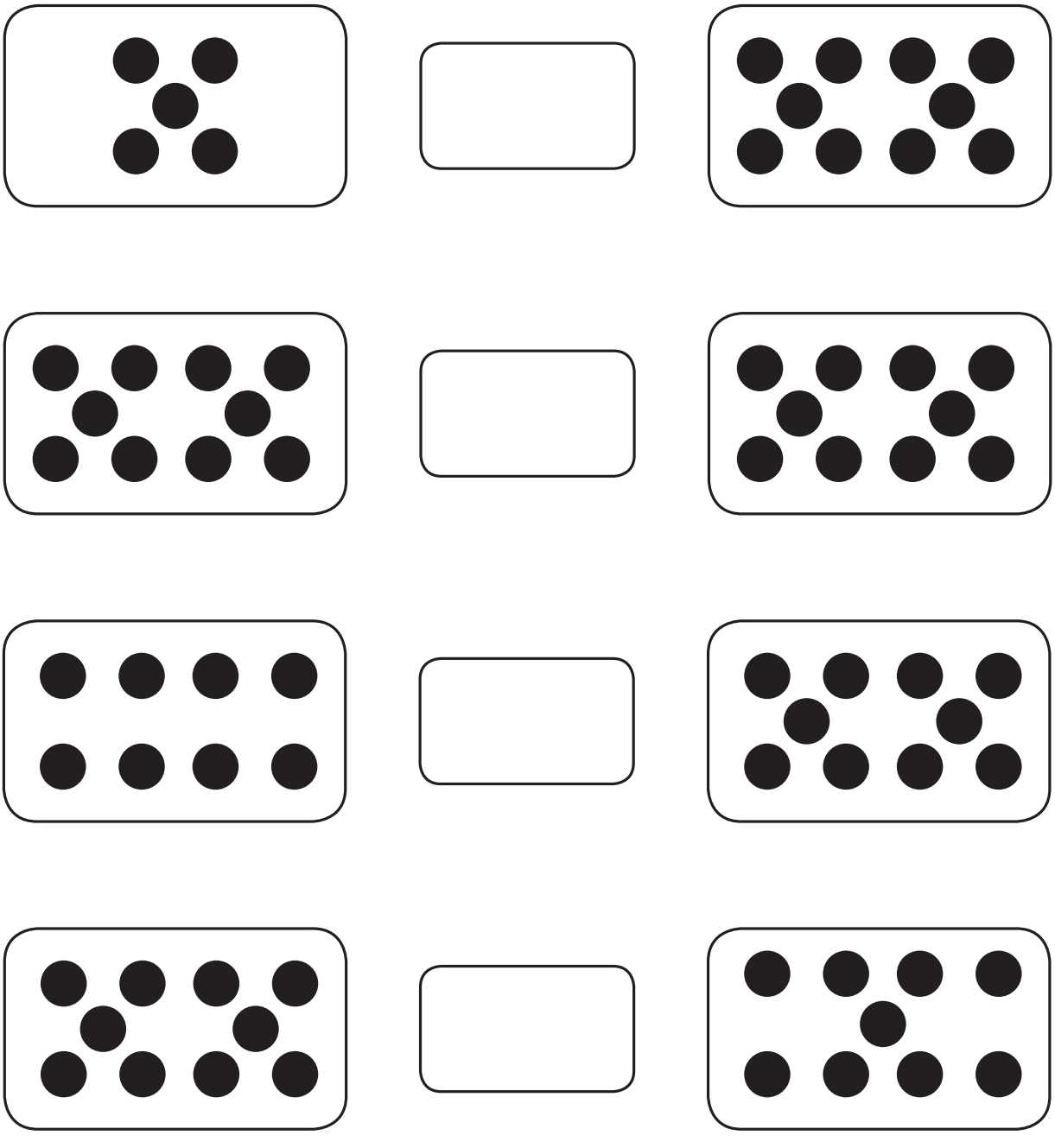

тапсырма. Салыстыр. Тиісті белгіні жаз.

4-тапсырма. 10 санын бастырып жаз.

10 10 10

ТЕҢГЕЛЕР

1-

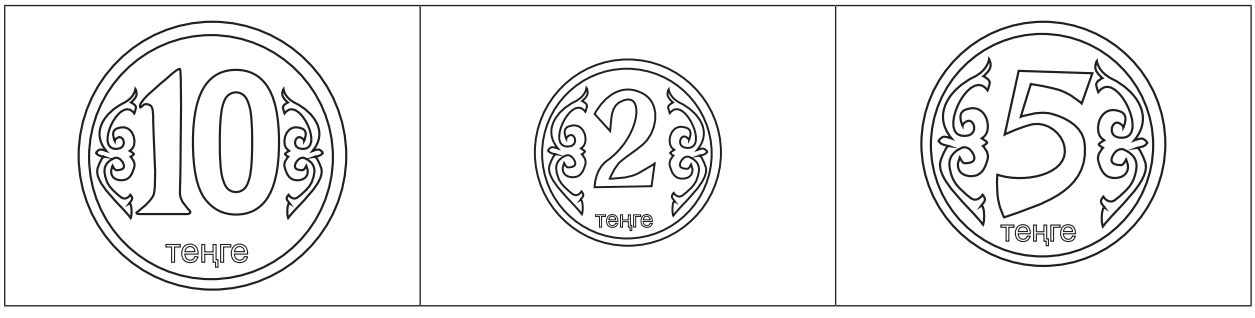

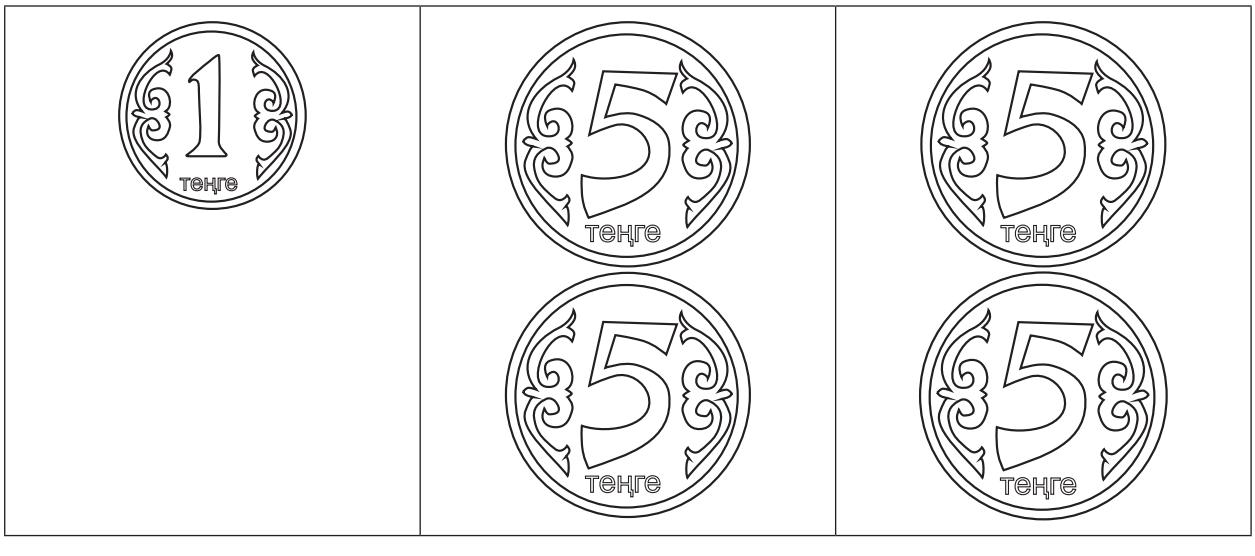

тапсырма. Теңгелерді боя. Тиісті цифрды жаз.

НӘТИЖЕ САБАҚ
МЕН НЕ ҮЙРЕНДІМ?

1-тапсырма. Суретке қарап есеп құрастыр. Жаз.

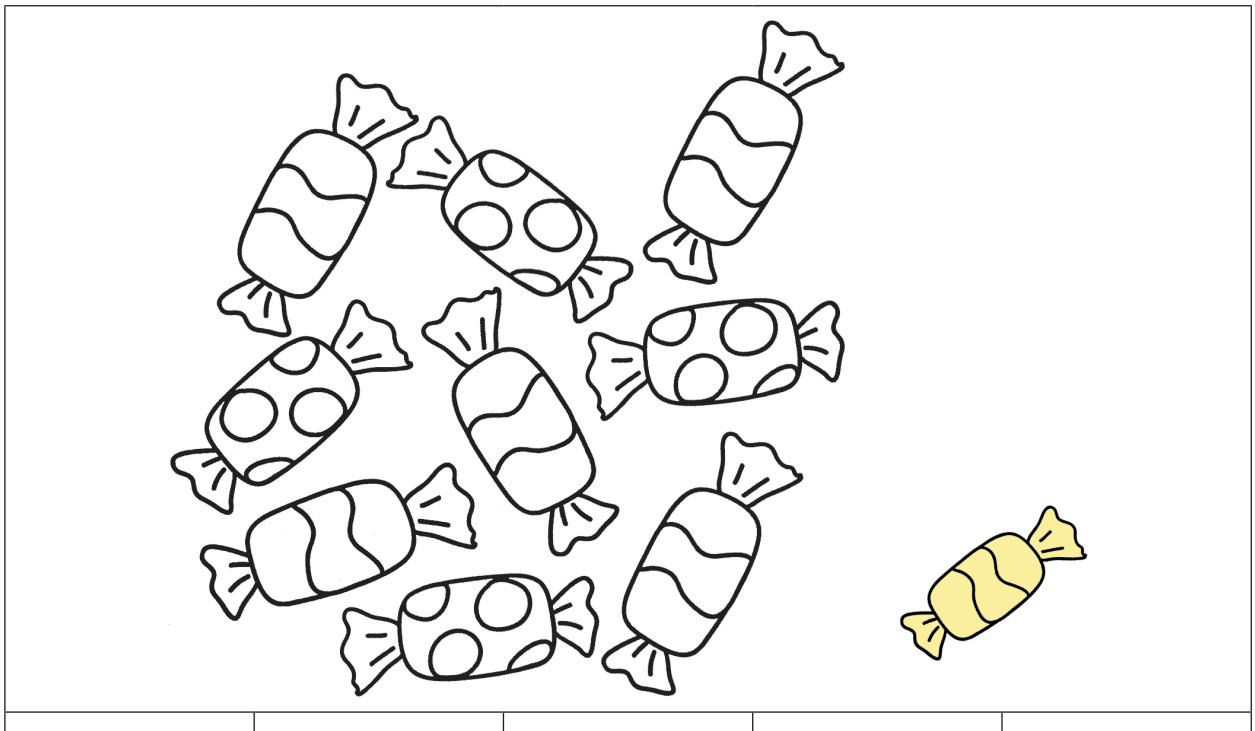

	–		=	

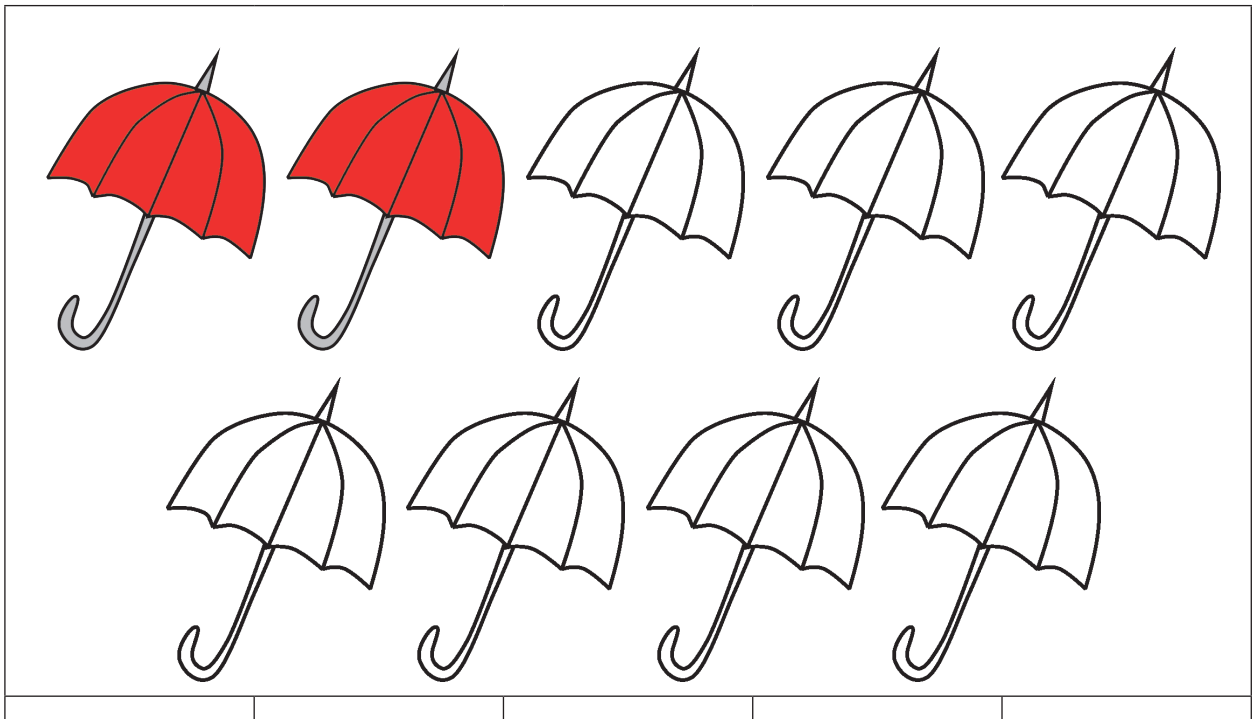

	+		=	

2-

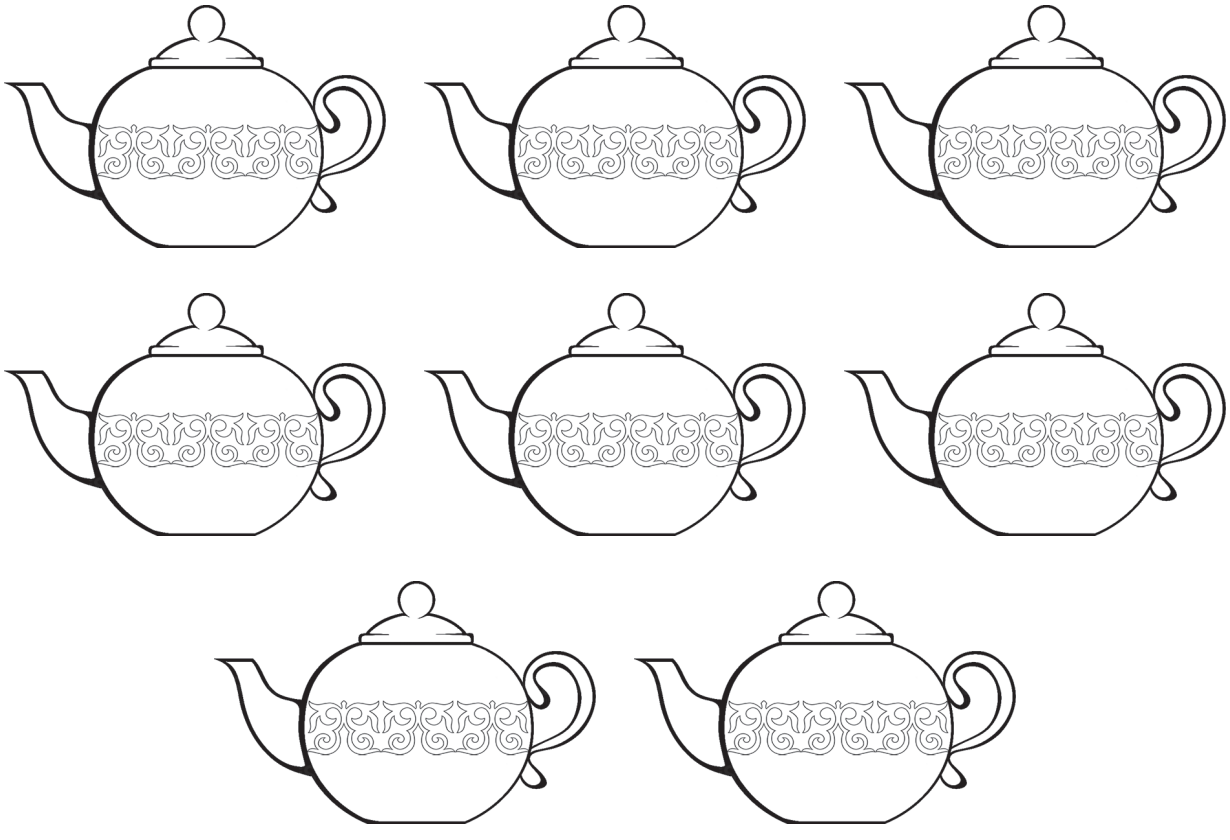

тапсырма. Сана. Шәйнек нешеу? 10 шәйнек болу үшін тағы неше шәйнектің суретін саласың?

ДЕНІ САУДЫҢ – ЖАНЫ САУ

1-

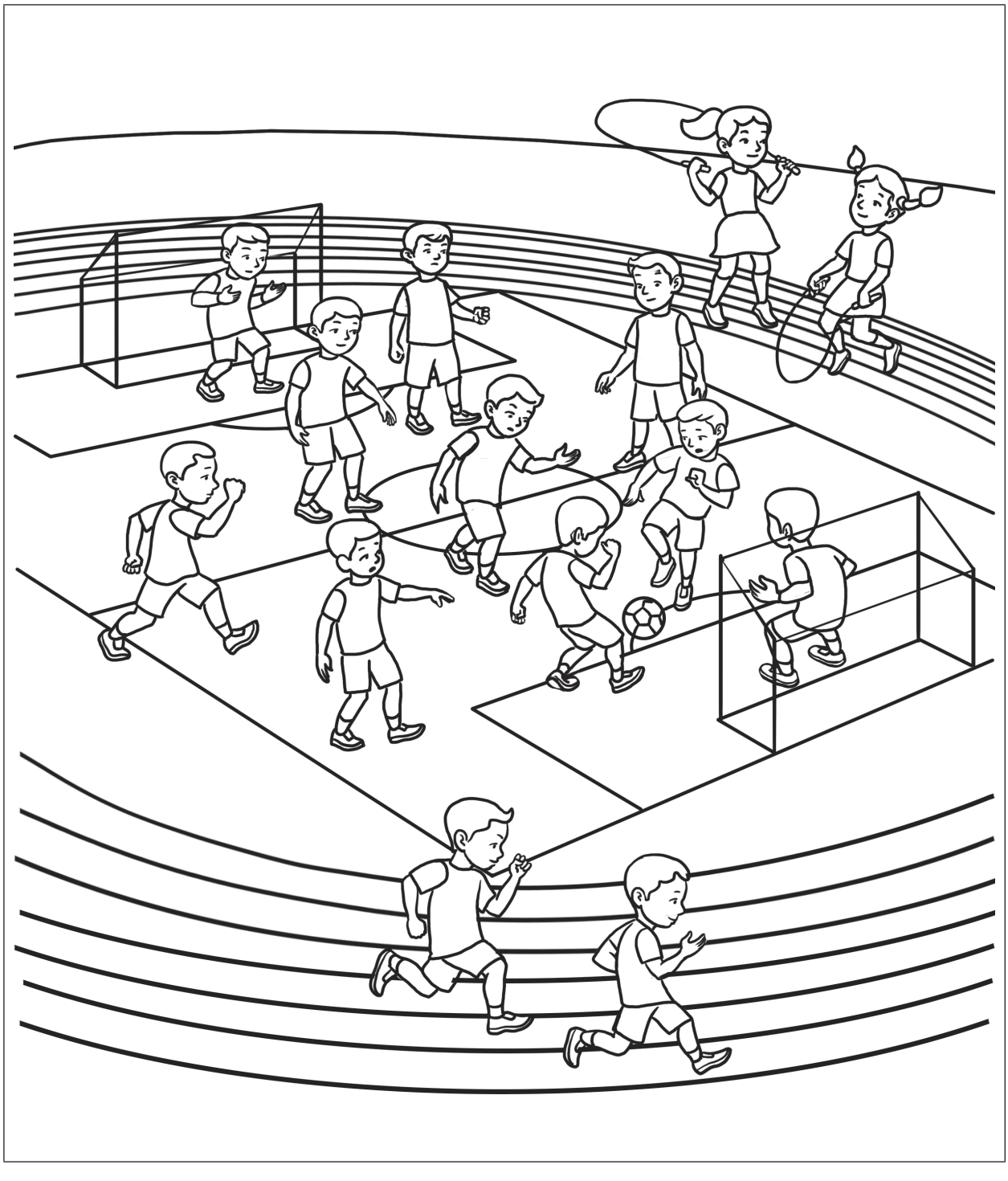

тапсырма. Суретті боя. Қыздар нешеу? Неше бала футбол ойнап жүр?

Спортпен шұғылдан!

2-НІ ҚОСУ
2-ГЕ АЗАЙТУ

1-

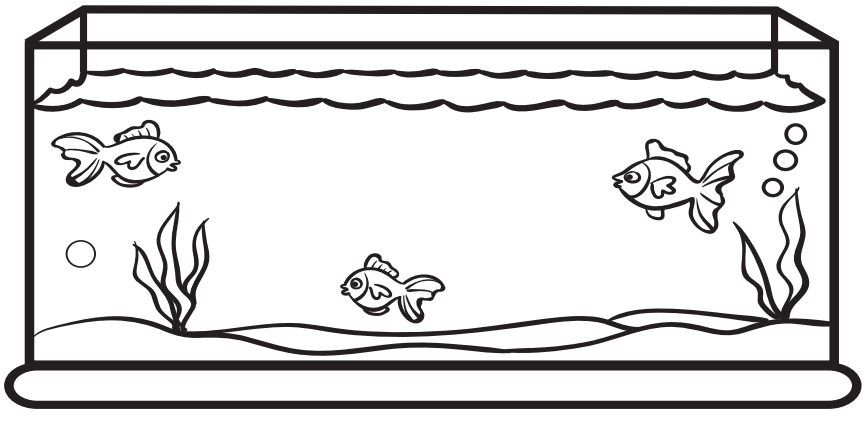

тапсырма. Аквариумдағы балықтарды сана.
Тағы 2 балықтың суретін сал. Неше болды? Айт. Жаз.

	+		=	

2-

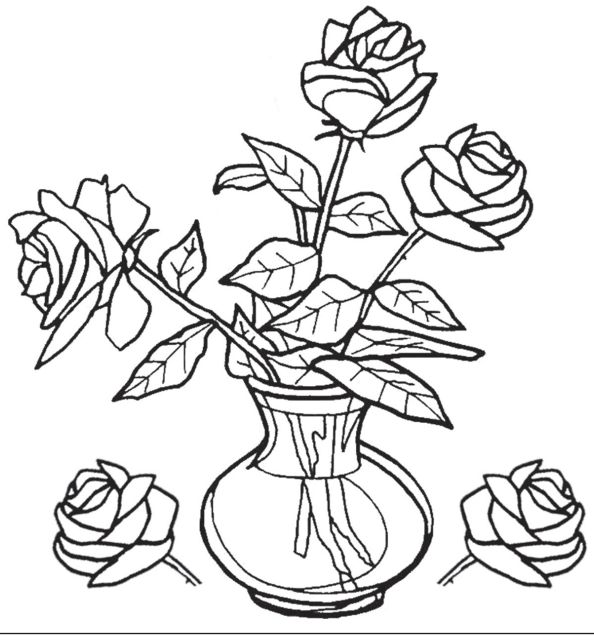

тапсырма. Суретке қара. Сана. Неше гүл болды?
Неше гүл қалды? Неше гүл сынып қалды? Жаз.

	–		=	

3-ТІ ҚОСУ
3-КЕ АЗАЙТУ

1-

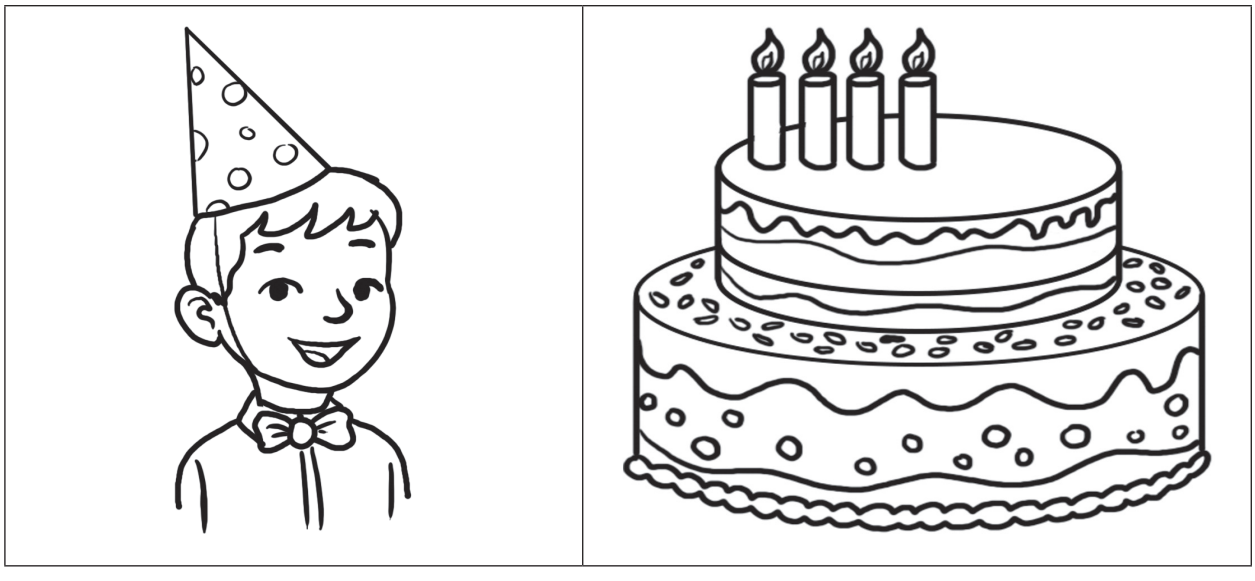

тапсырма. Дастанның туған күні. Ол 7 жасқа толды. Тортқа тағы неше майшамның суретін салу керек? Ойлан. Суретті толықтыр. Неше майшам қостың? Есепті жаз.

	+		=	

2-

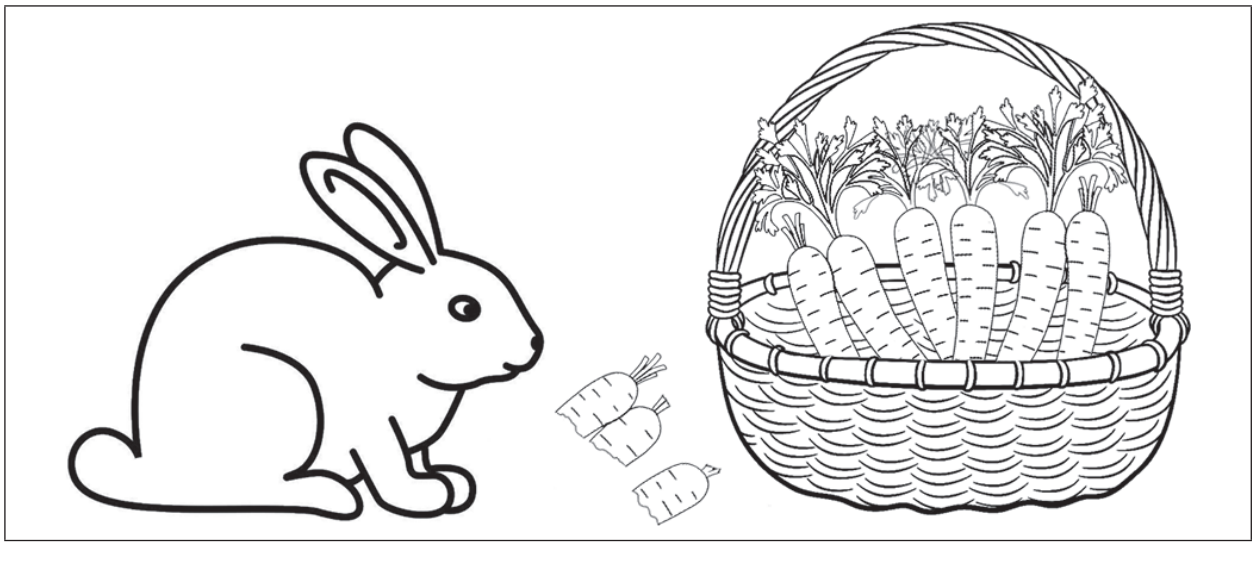

тапсырма. Суретке қарап есепті құрастыр. Жаз. Суретті боя.

	–		=	

4-ТІ ҚОСУ
4-КЕ АЗАЙТУ

1-

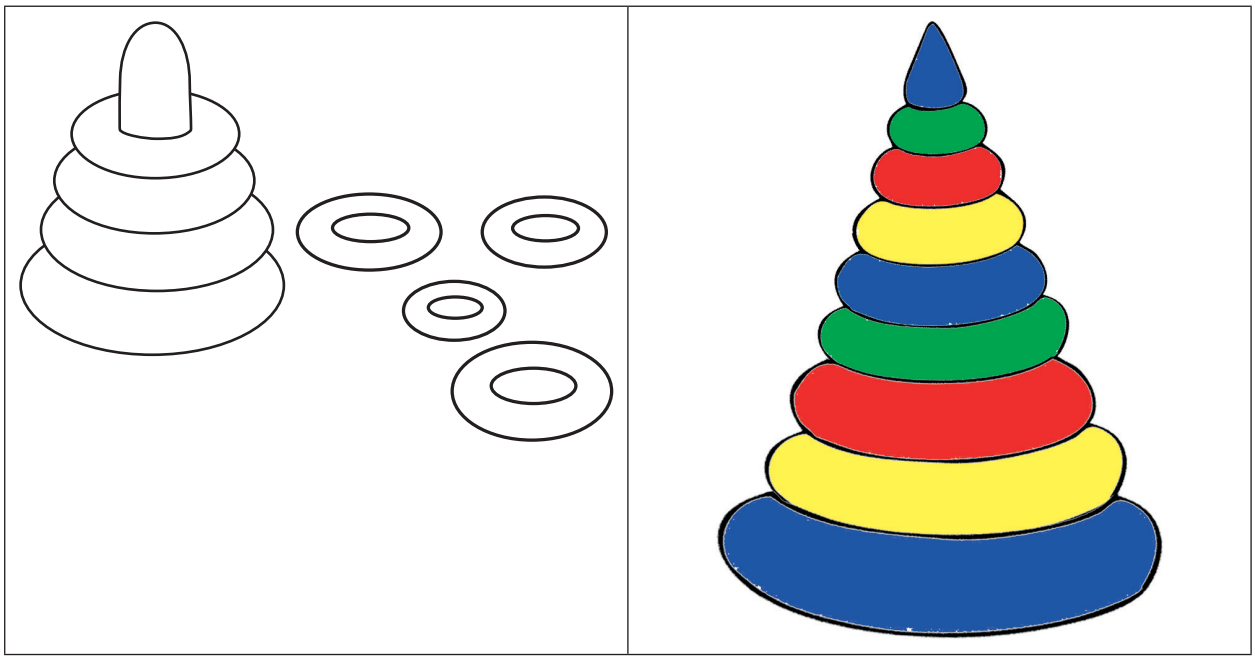

тапсырма. Суреттегі пирамиданың сақиналарын сана. 8 болу үшін неше сақина қосу керек? Пирамиданы үлгі бойынша боя.

	+		=	

2-

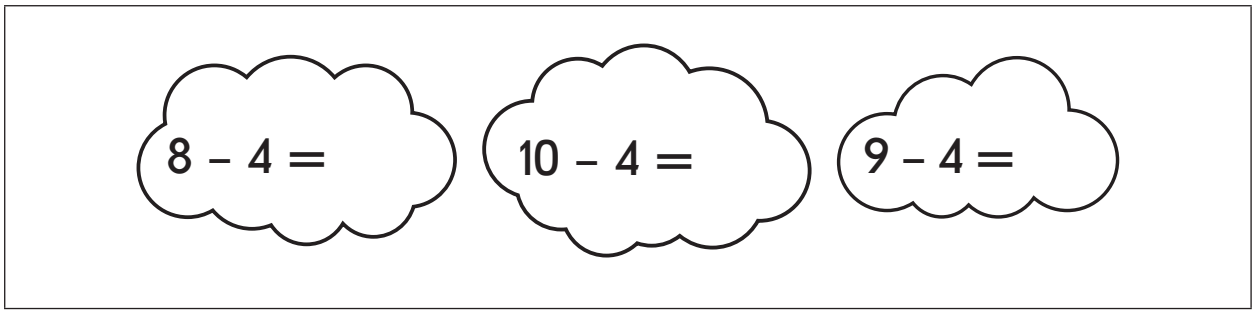

тапсырма. Бұлттарда жасырынған есептерді шығар. Жауабын жаз.

5-ТІ, 6-НЫ, 7-НІ, 8-ДІ, 9-ДЫ ҚОСУ
5-КЕ, 6-ҒА, 7-ГЕ, 8-ГЕ, 9-ҒА АЗАЙТУ

1-тапсырма. Берілген есептерді шығар. Жауабын жаз.

1 + 5 = 3 + 7 =

2 + 6 = 2 + 8 =

1 + 9 =

2-

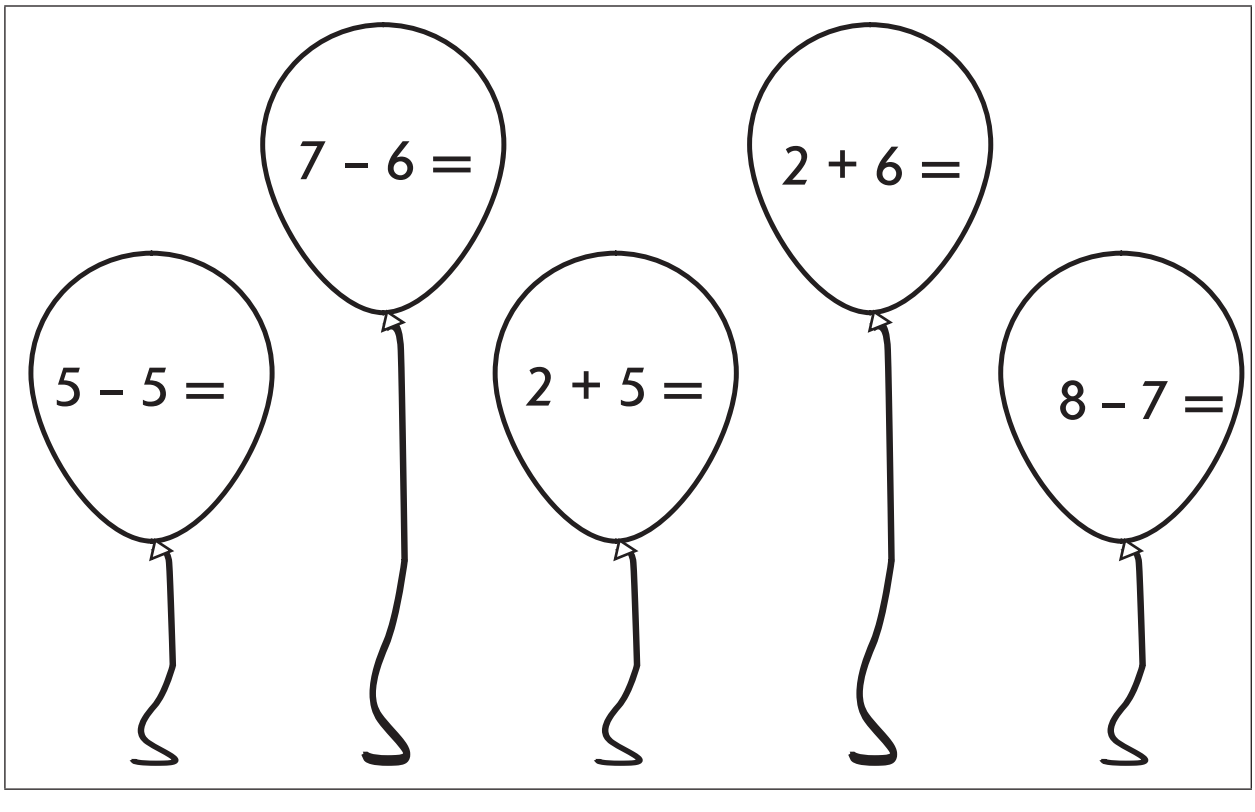

тапсырма. Есепте. Жауабын жаз.

НӘТИЖЕ САБАҚ
МЕН НЕ ҮЙРЕНДІМ?

1-

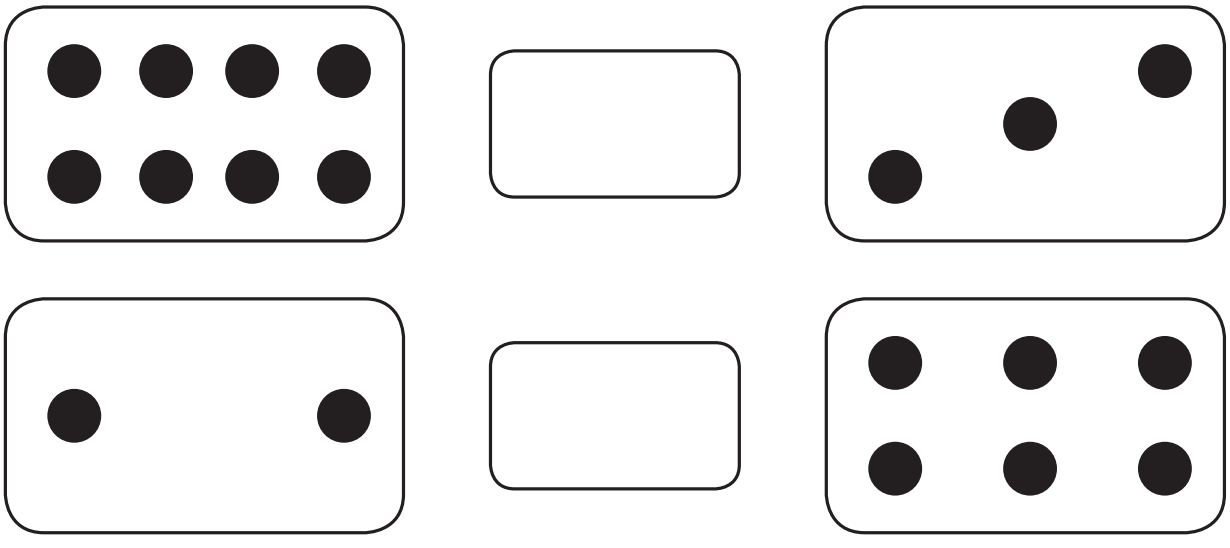

тапсырма. Сана. Салыстыр. Тиісті белгіні жаз.

2-

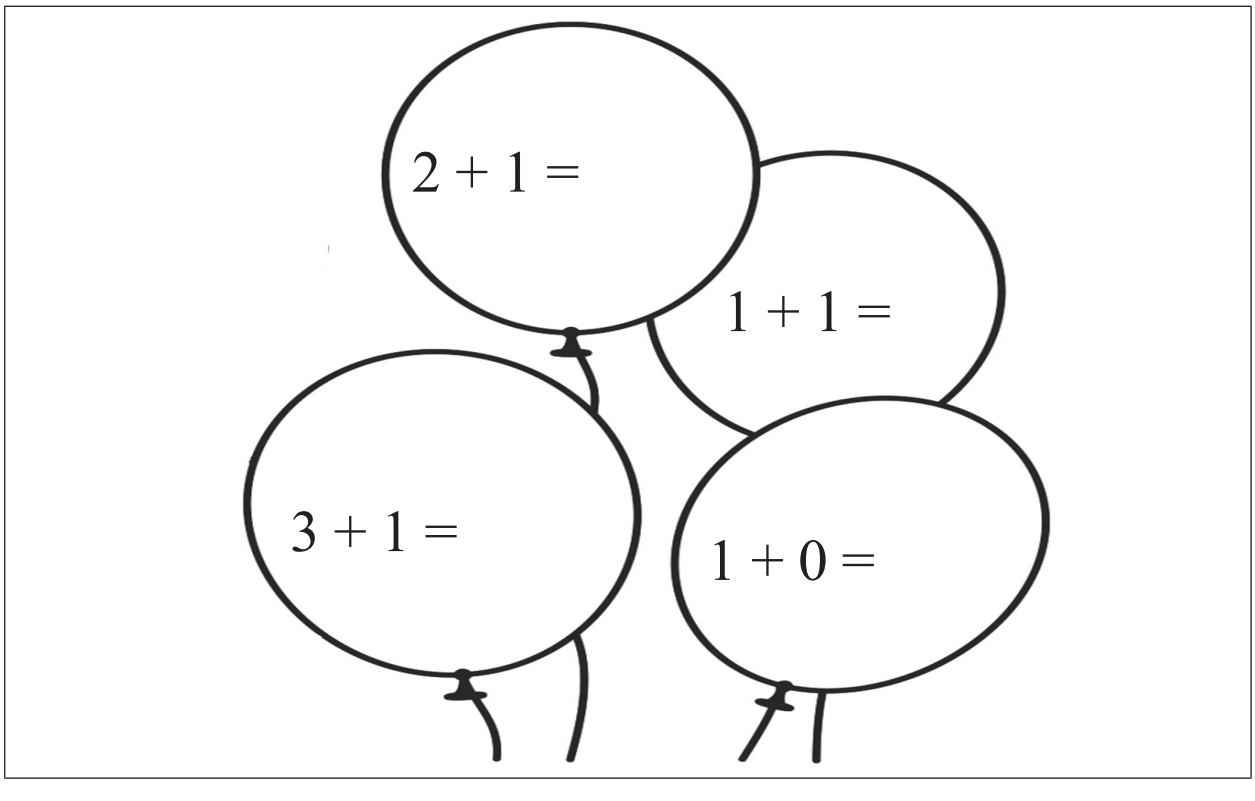

тапсырма. Есепте. Тиісті түспен боя.

1-КӨК	2-САРЫ	3-ҚЫЗЫЛ	4-ЖАСЫЛ

3-тапсырма. Сандарды жалғастырып жаз. Жазған цифрларды ата.

7

7

8

8

9

9

0

0

10

10

Оқу басылымы

Ибрагимова Қарлығаш Карбозқызы
Өміржанова Гүлбану Бекенқызы
Ибраимова Әлия Бөлегенқызы

МАТЕМАТИКА

Естімейтін балаларға арналған арнайы мектептердің
(сыныптардың) 0-сыныбына арналған № 2 жұмыс дәптері

Редакторы Г.Ж. Есенжолова
Суретшісі Н. С. Трифонова
Компьютерде беттеген Н. К. Пәрімбеков

Басуға 11.06.2018 қол қойылды.
Есептік баспа табағы 4,5. Шартты баспа табағы 4,19.
Пішімі 60x84 $^{1}/_{8}$. Офсеттік қағаз